# Yukk Belajar Matematika Menyenangkan

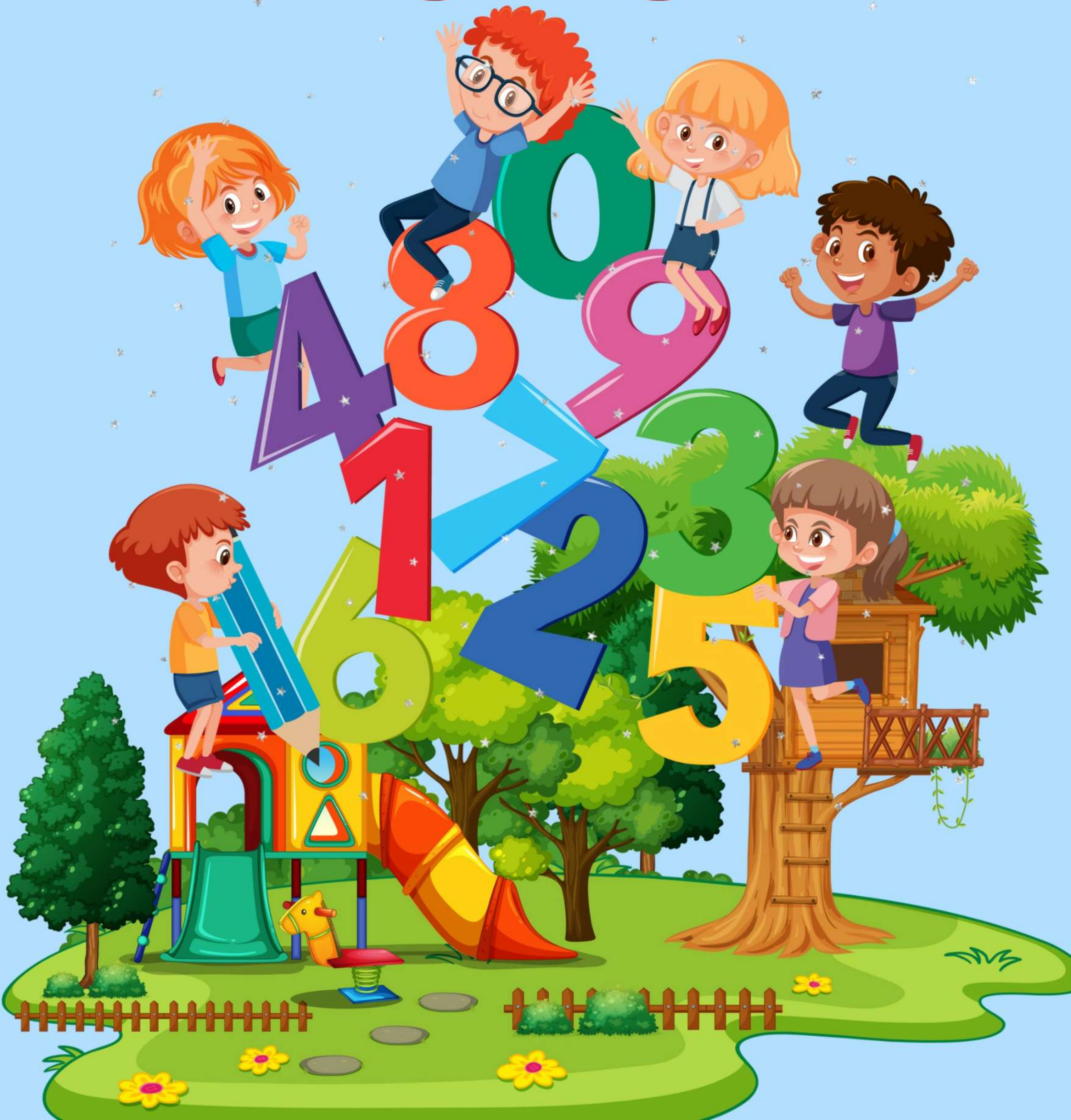

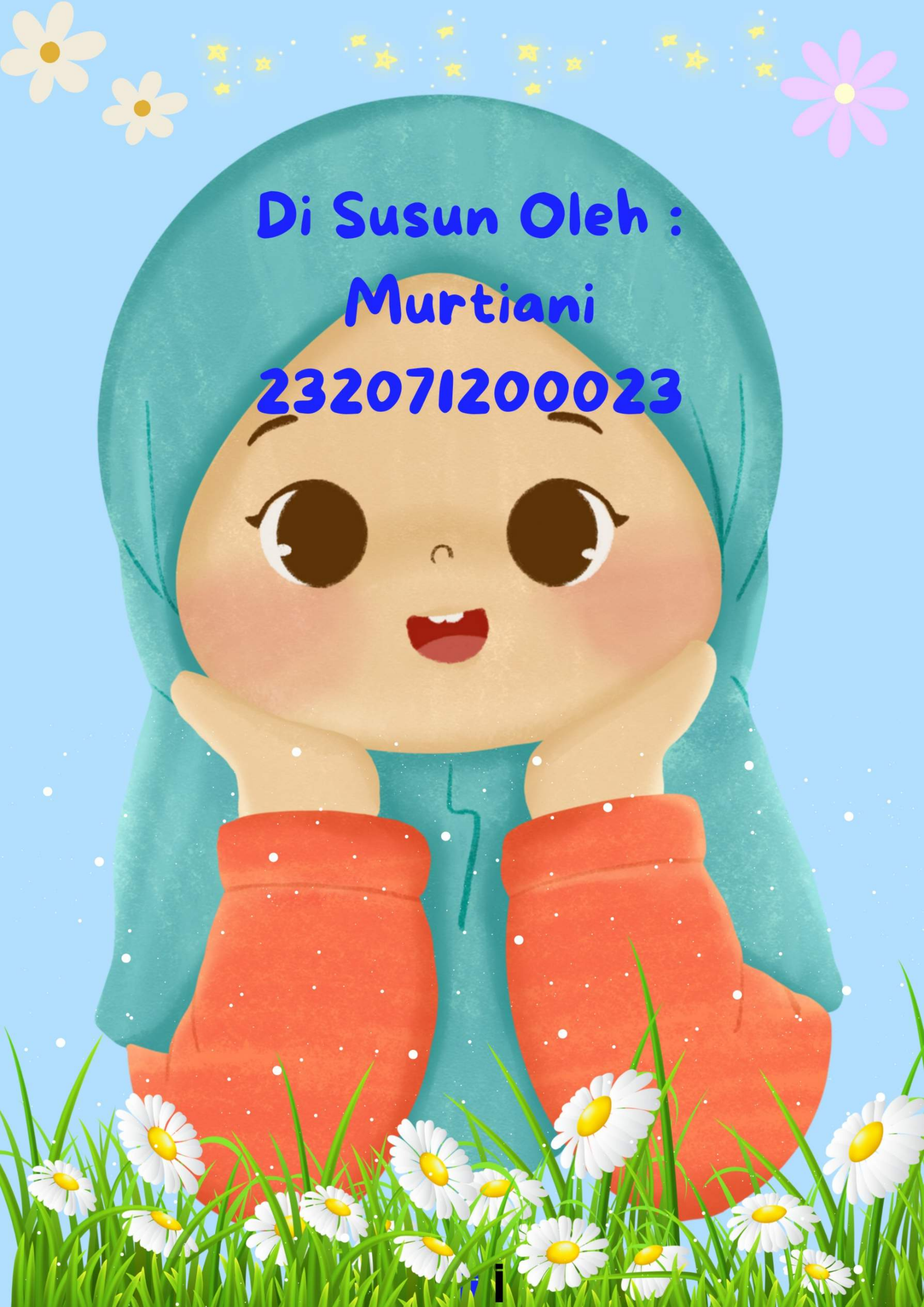
Di Susun Oleh :
Murtiani
2320712000023

# Daftar Isi

Cover.....i
Halaman Pengesahan.....ii
Daftar isi.....iii
Tujuan pembelajaran.....1
Membaca dan Menulis bilangan.....2
Menjodohkan lambang Bilangan.....3
Menghitung banyak Benda.....5
Membandingkan banyak benda.....7
Mengurutkan bilangan.....9
Menghubungkan bilangan.....11
Pasangan bilangan.....12
Melengkapi kalimat.....14
Penjumlahan sampai dengan 10.....15
Berbagai cara melakukan penjumlahan.....16
Soal cerita penjumlahan.....19
Pengurangan sampai dengan 10.....21
Berbagai cara pengurangan bilangan.....22
Soal cerita pengurangan.....25
Hubungan penjumlahan dan pengurangan.....27
Penjumlahan dan pengurangan sampai 20.....29

# TUJUAN PEMBELAJARAN

- Peserta didik dapat membaca, menulis,membandingkan dan mengurutkan bilangan cacah sampai 100
- Peserta didik dapat melakukan operasi penjumlahan dan pengurangan benda-benda konnkret 1-20

# MEMBACA BILANGAN

12 =

25 =

53 =

37 =

69 =

# MENULIS NAMA BILANGAN

9 =

17 =

29 =

33 =

43 =

52 =

# Menulis lambang bilangan

## Pasangkan nama bilangan dengan lambang bilanganya !

| | |
|---|---|
| Dua Puluh | 41 |
| Sebelas | 20 |
| Delapan belas | 11 |
| Dua puluh tujuh | 18 |
| Tiga puluh | 50 |
| Empat puluh satu | 100 |
| Tujuh belas | 30 |
| Lima puluh | 17 |
| Seratus | 27 |

# Ayo Hitung Banyak Benda berikut !

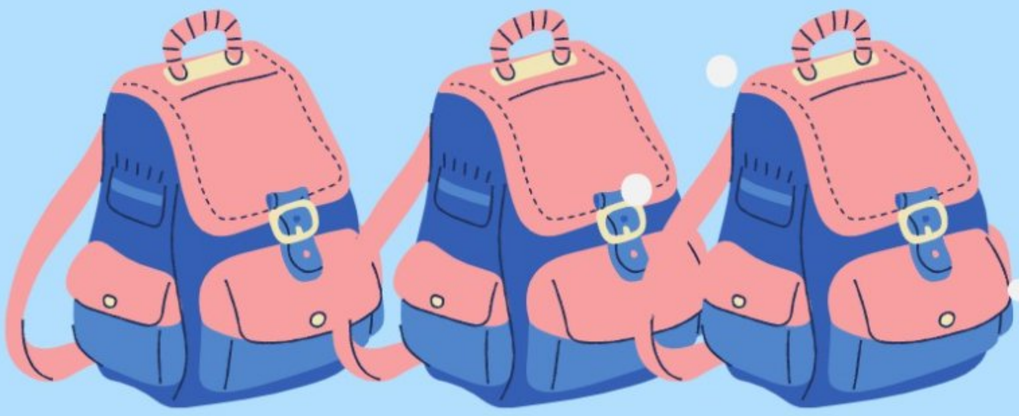

=

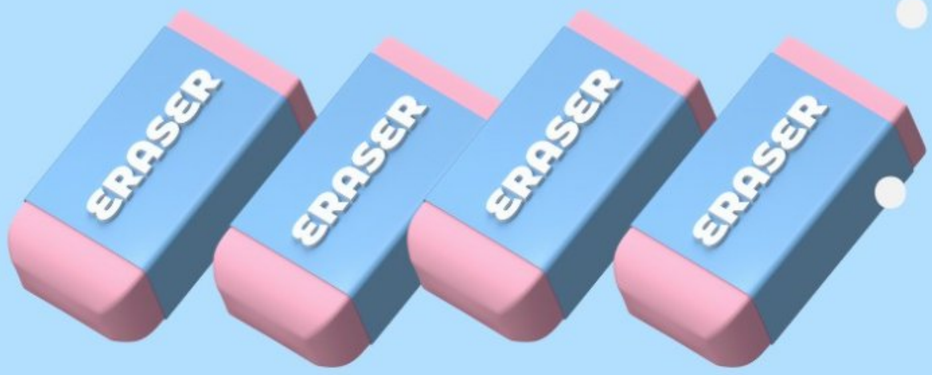


=

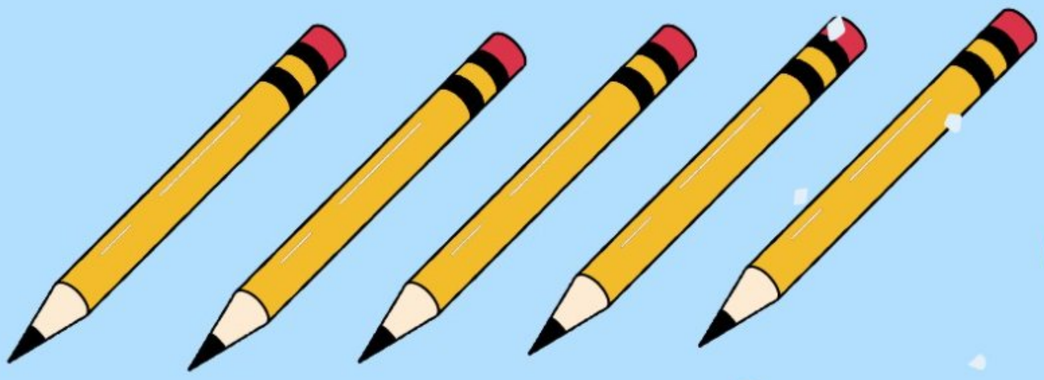

=

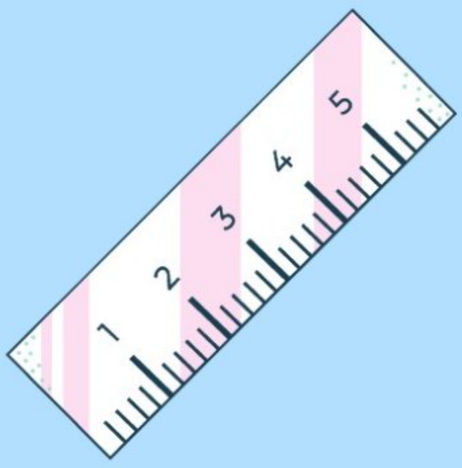


=

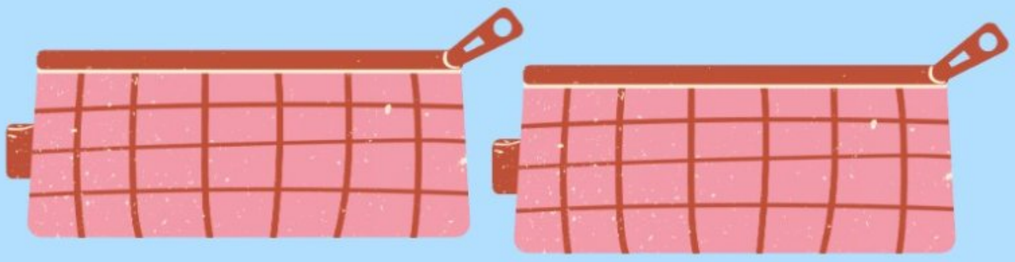

=

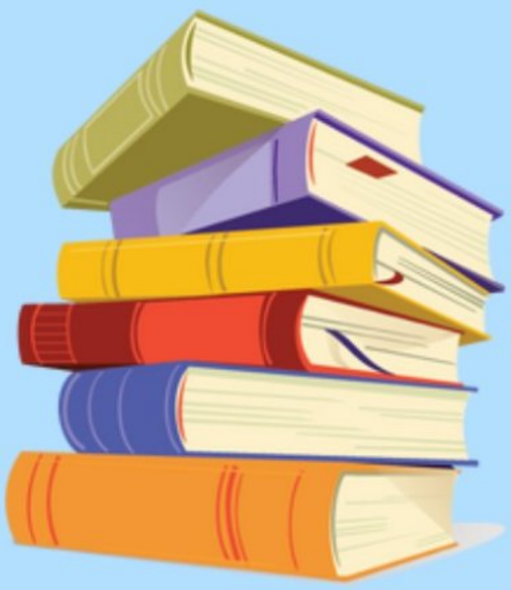

=

# Hitung benda berikut !

# Pasangkan Gambar dengan bilangannya

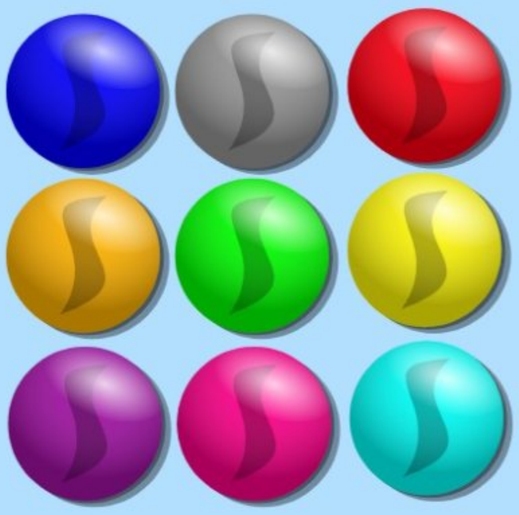

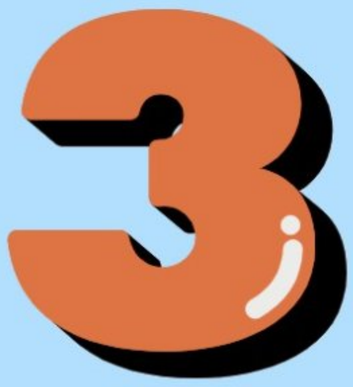

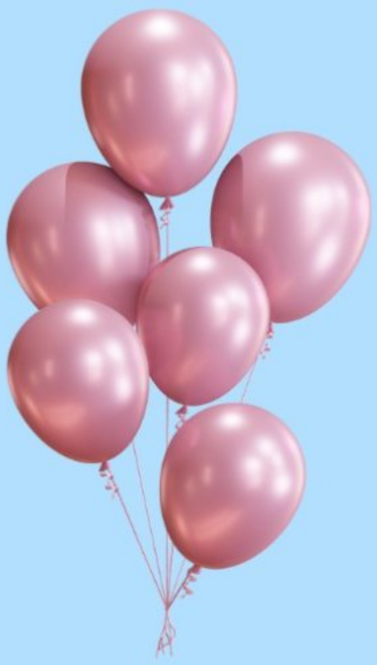

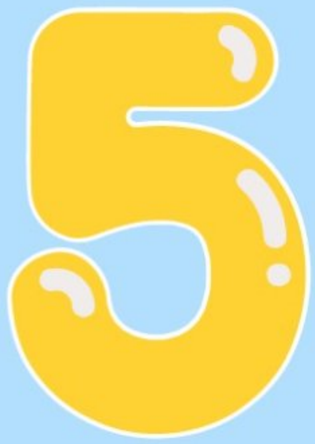

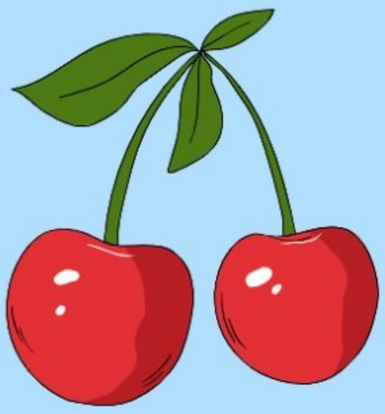

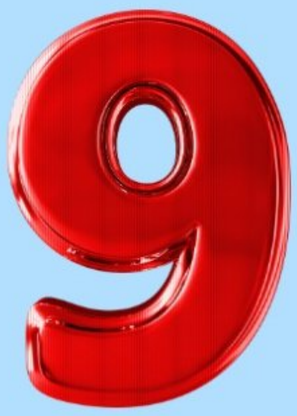

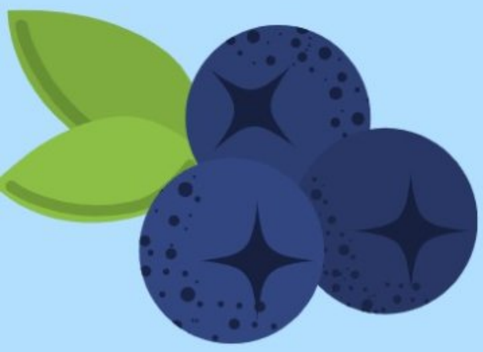

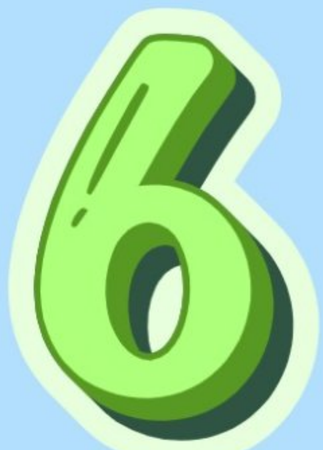

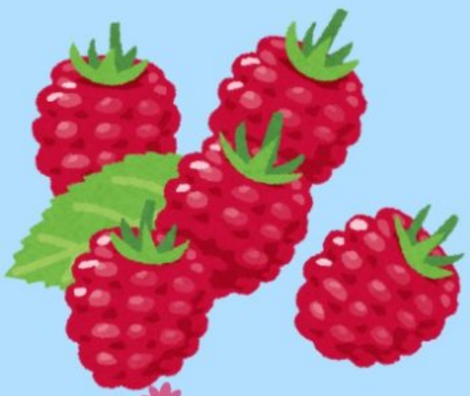

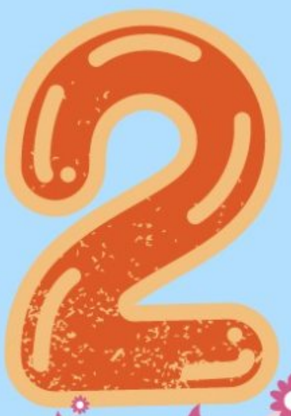

# Ayo Menghitung Mainan yang ada diatas dan dibawah meja!

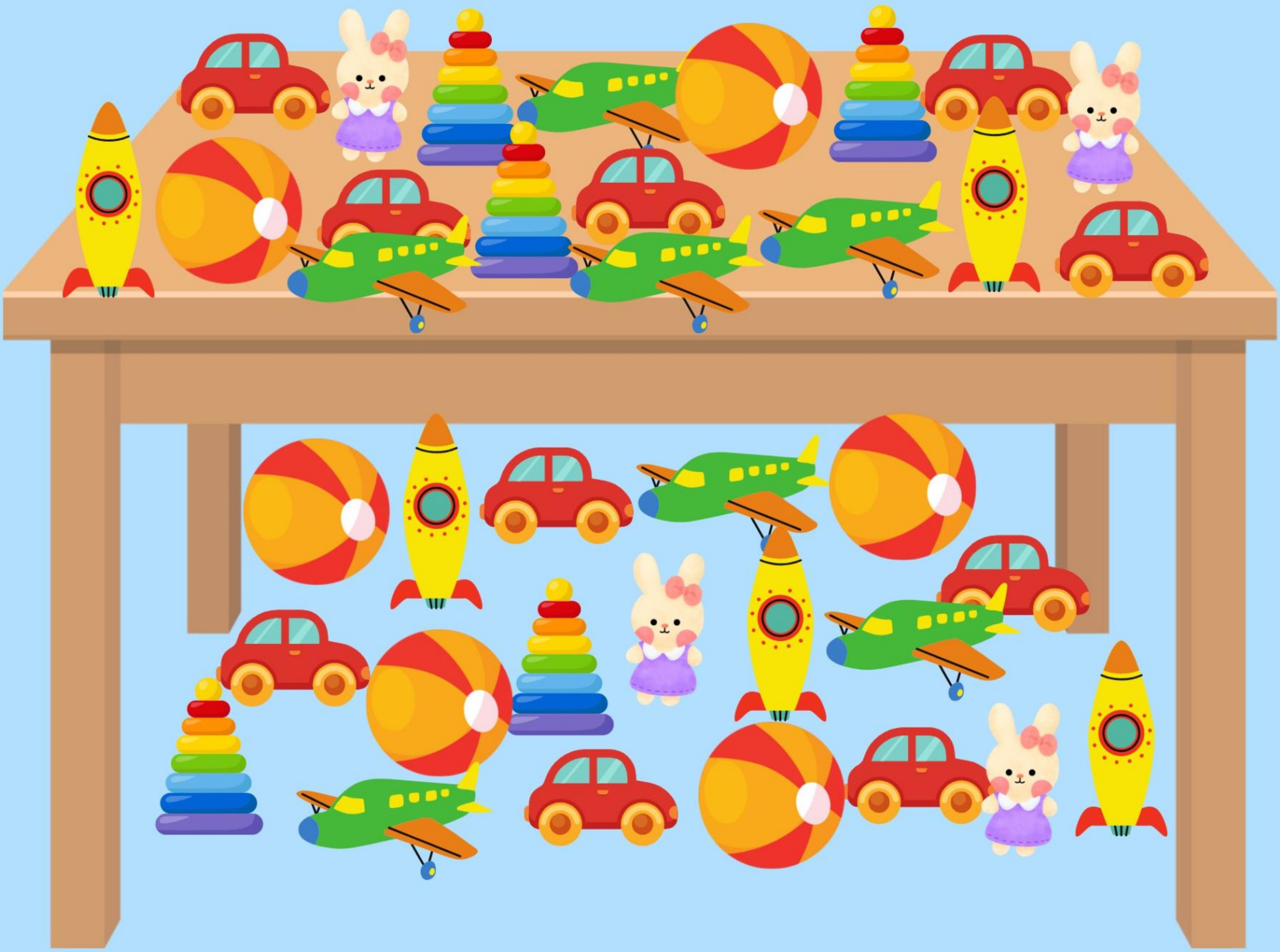

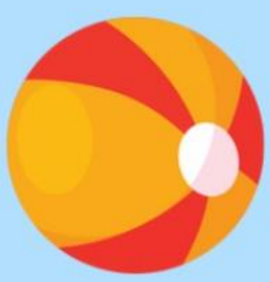

= _____

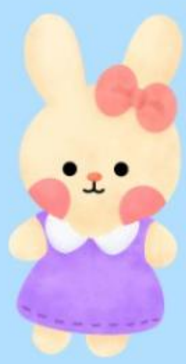

= _____

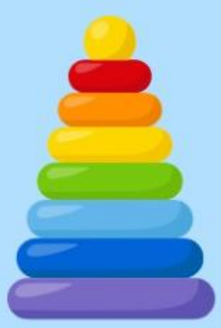

= _____

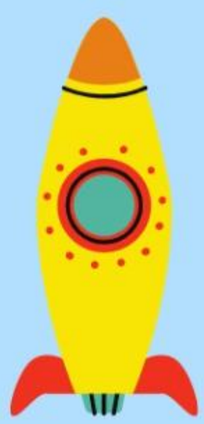

= _____

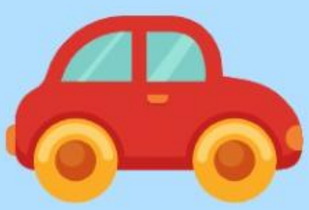

= _____

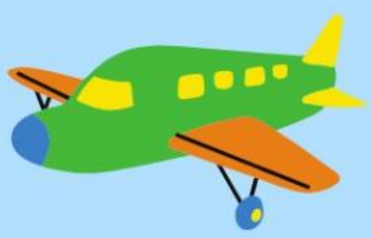

= _____

# Ayo Bandingkan banyak benda berikut!

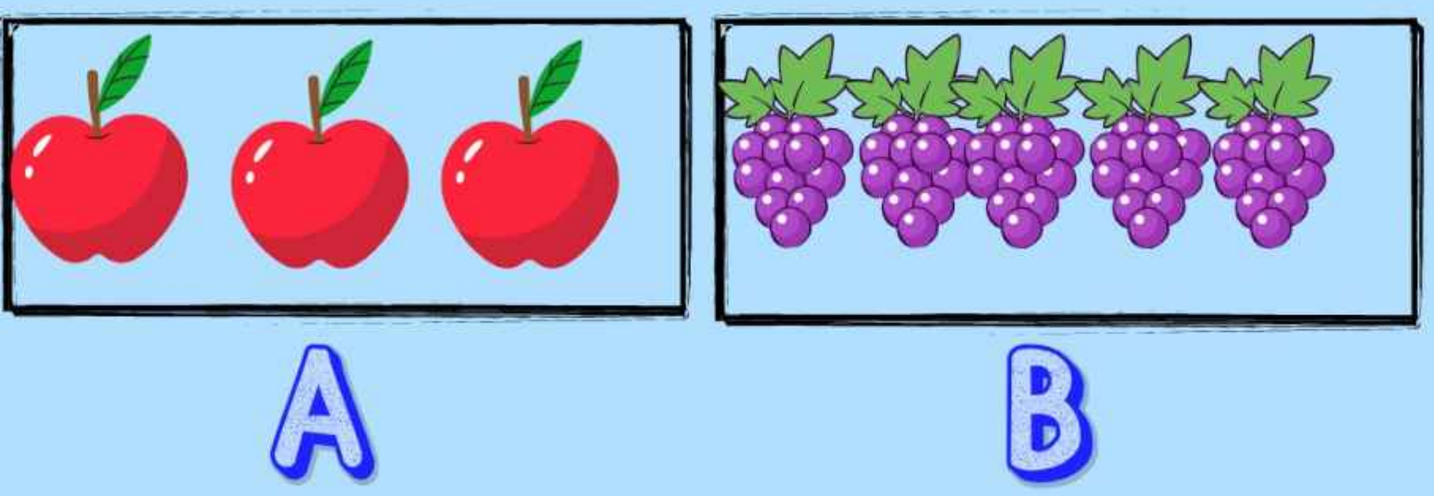


- Benda mana jumlahnya yang lebih sedikit?.....
- benda mana yang jumlahnya lebih banyak?.....

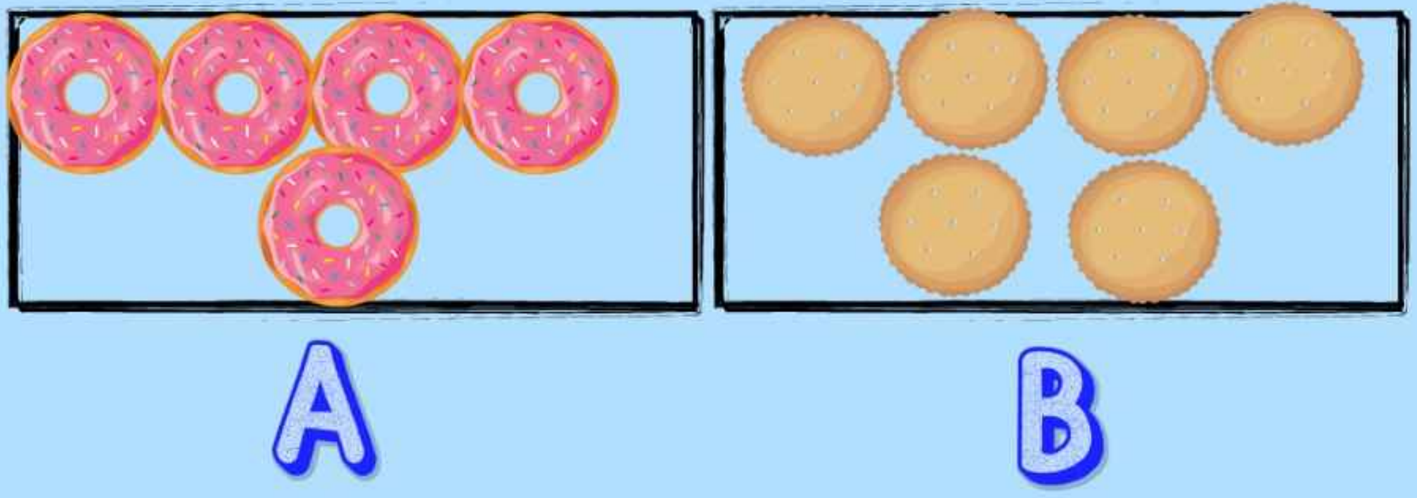


- Benda mana jumlahnya yang lebih sedikit?.....
- benda mana yang jumlahnya lebih banyak?.....

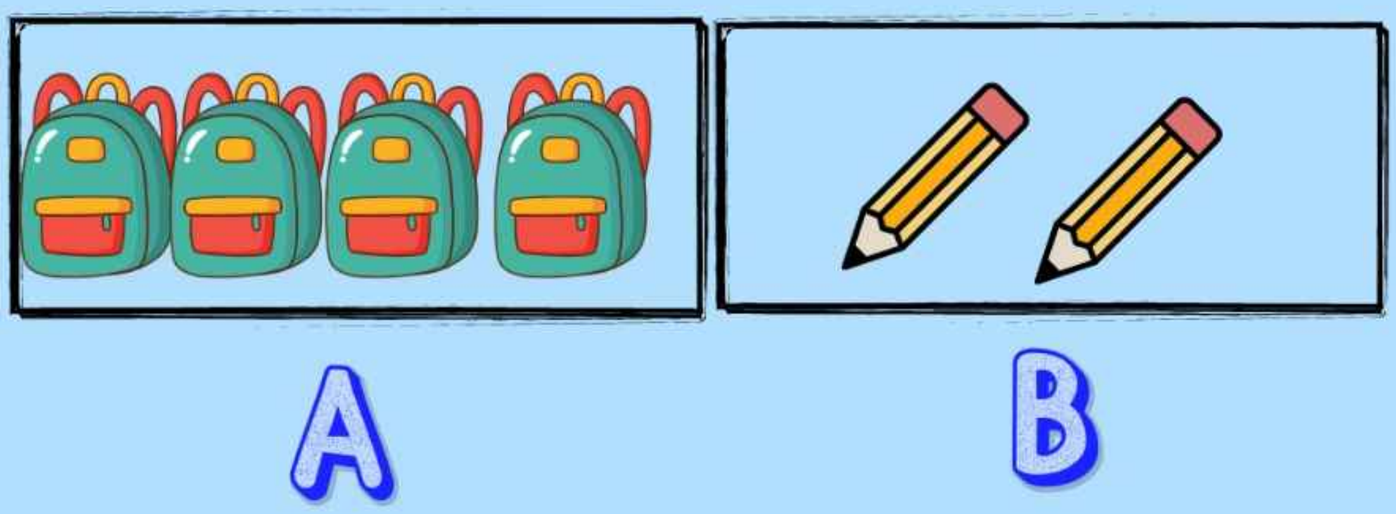


- Benda mana jumlahnya yang lebih sedikit?.....
- benda mana yang jumlahnya lebih banyak?.....

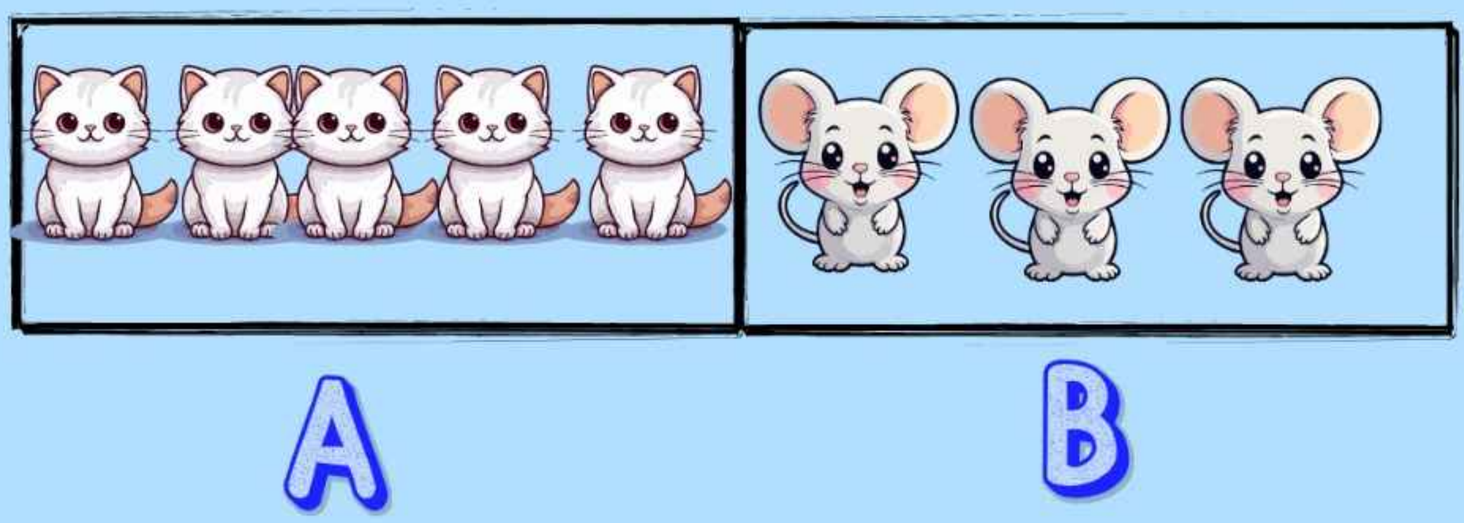


- Benda mana jumlahnya yang lebih sedikit?.....
- benda mana yang jumlahnya lebih banyak?.....

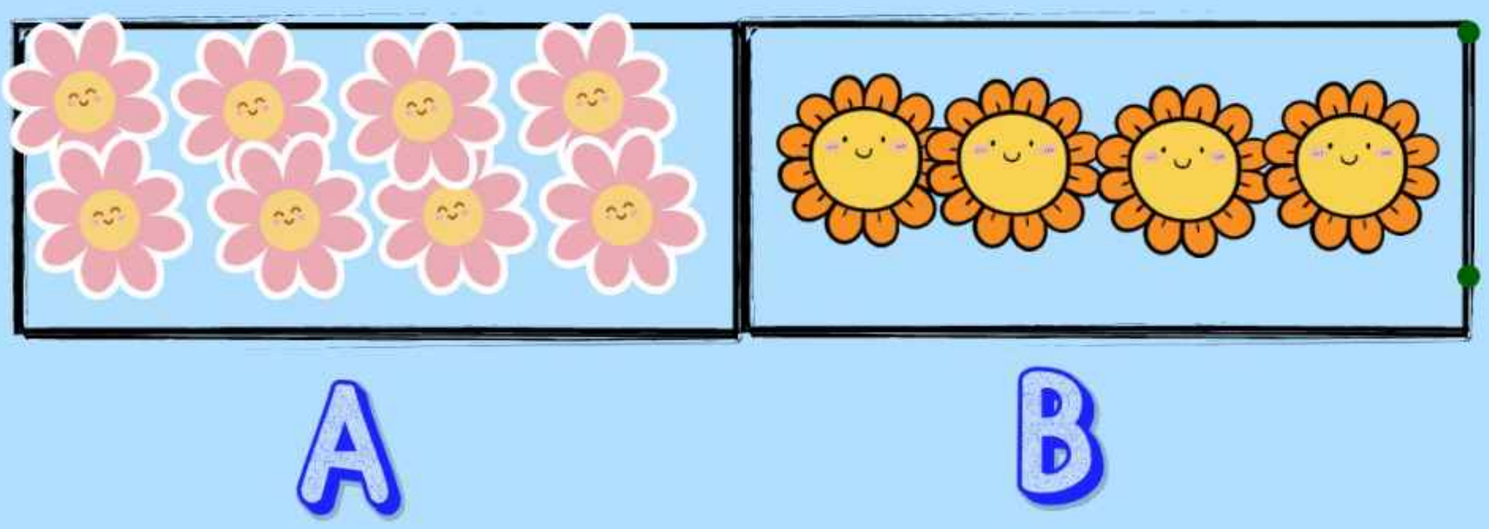


Benda mana jumlahnya yang lebih sedikit?.....

benda mana yang jumlahnya lebih banyak?.....

# Lingkari benda yang lebih banyak !

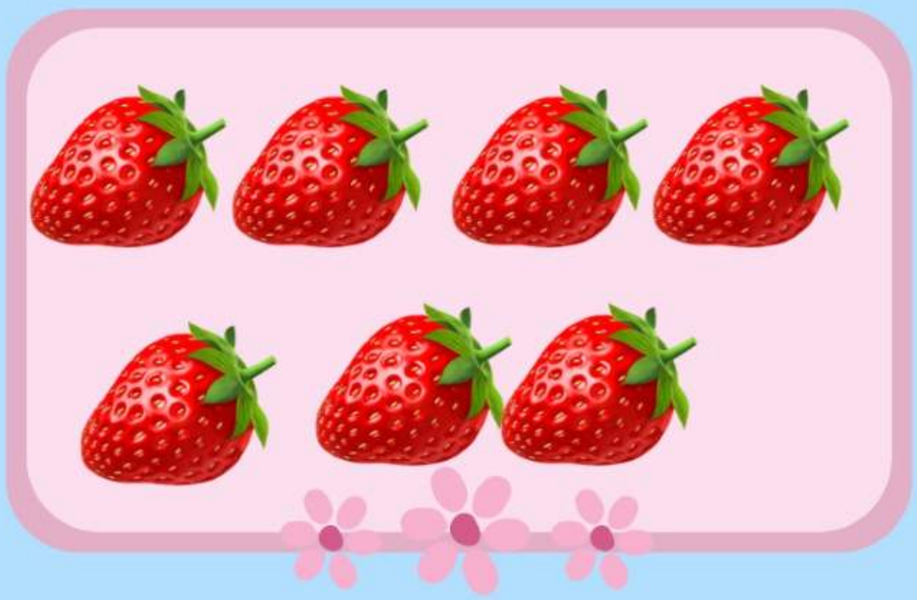

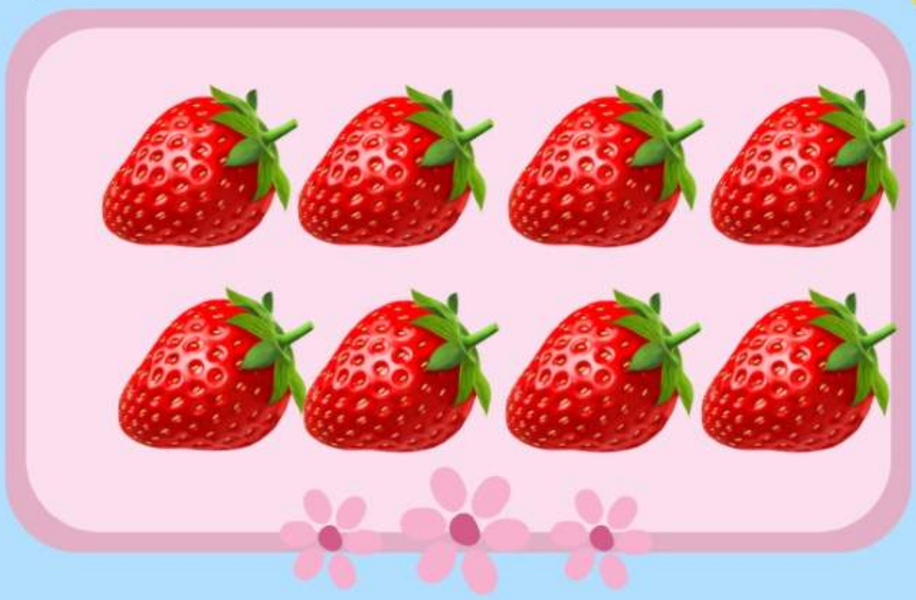

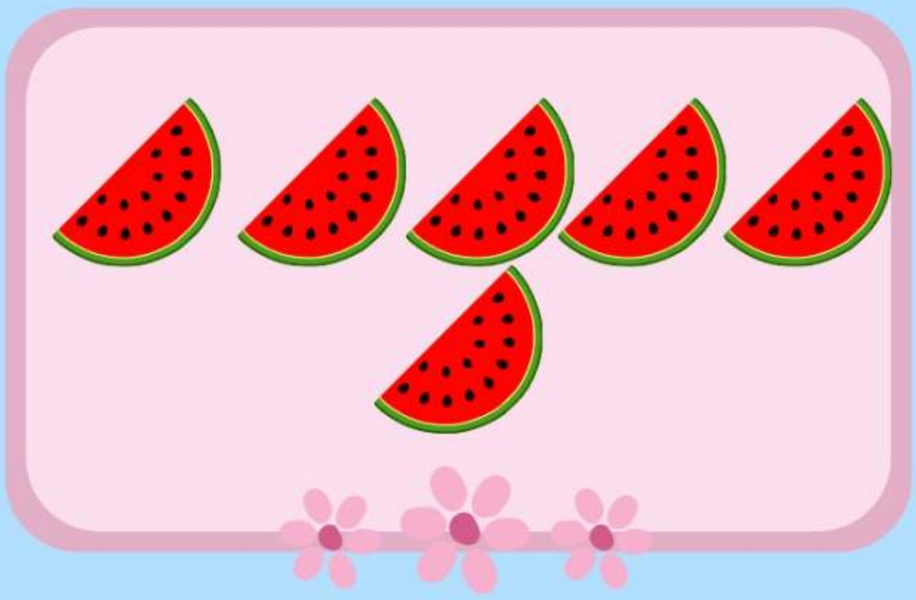

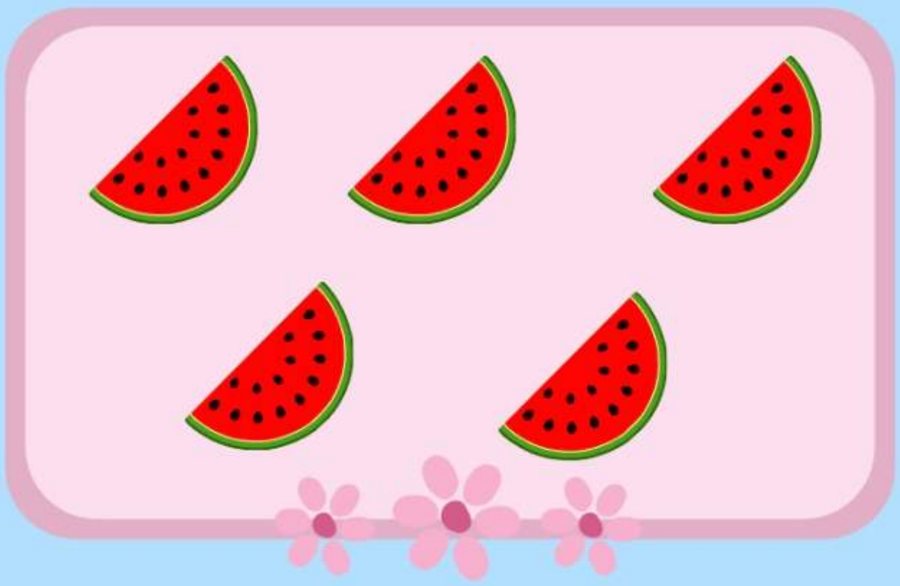

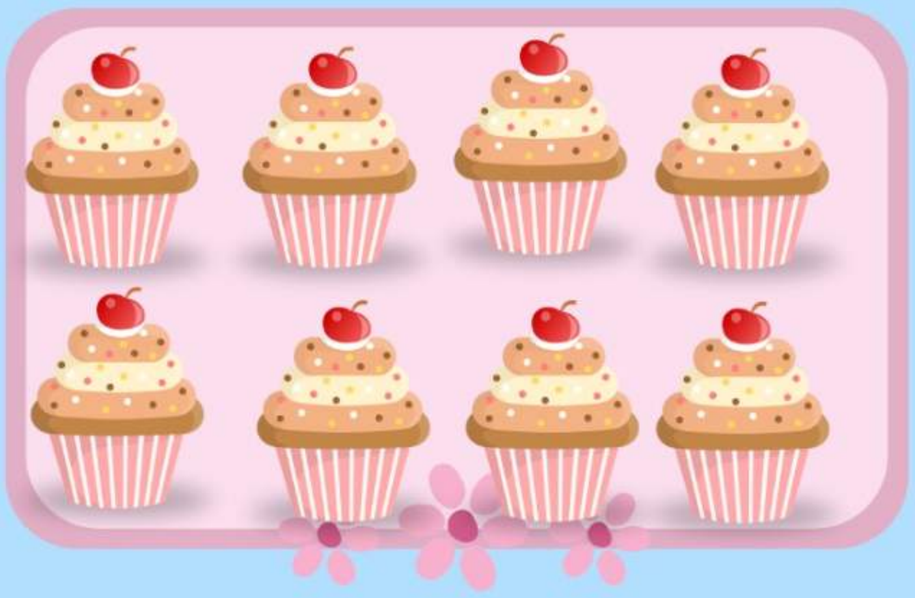

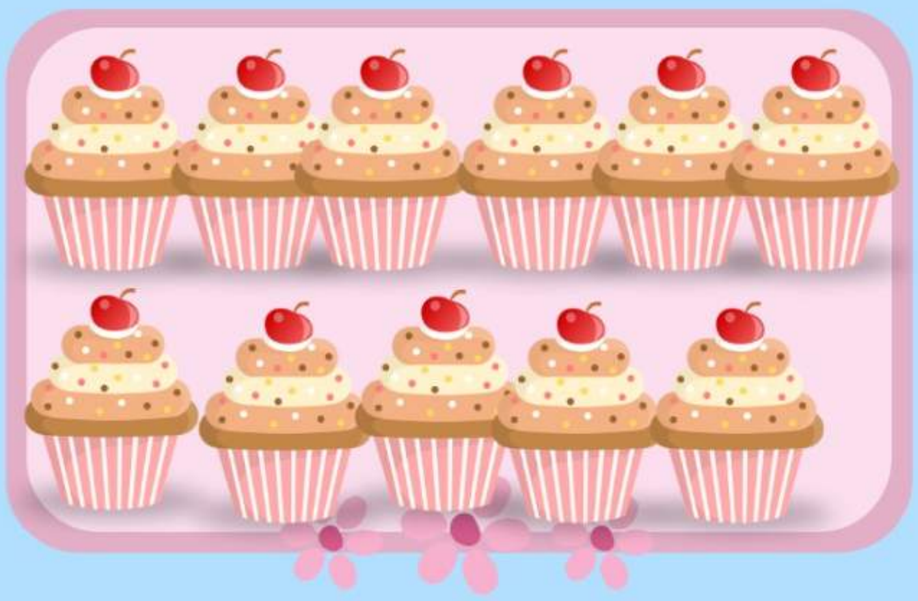

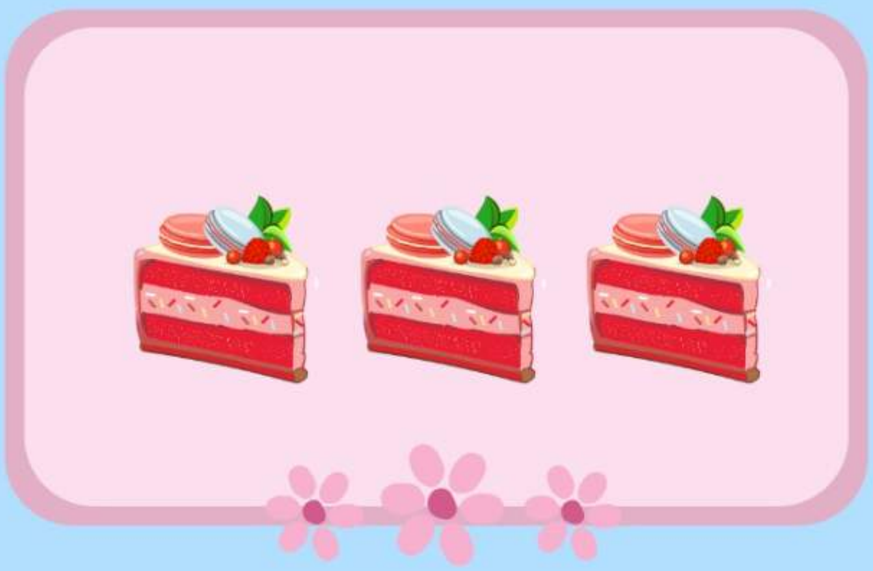

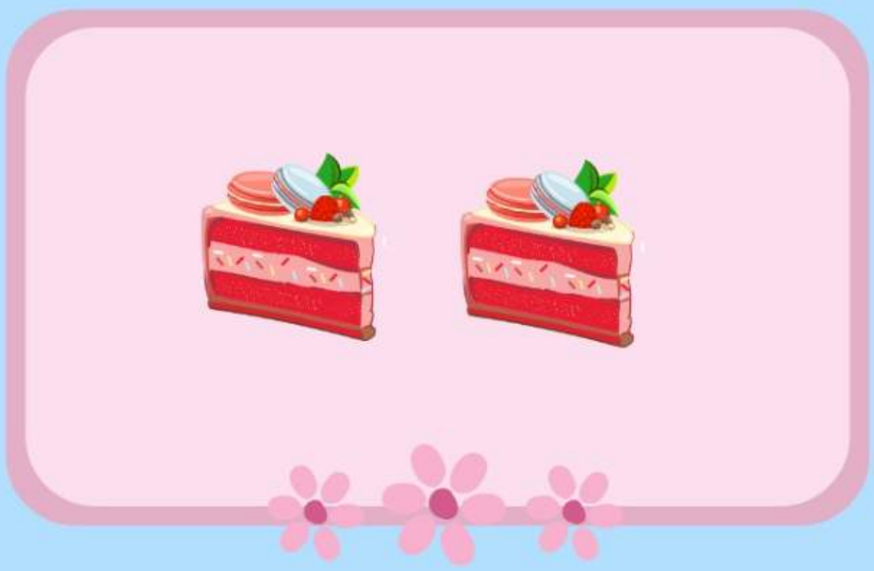

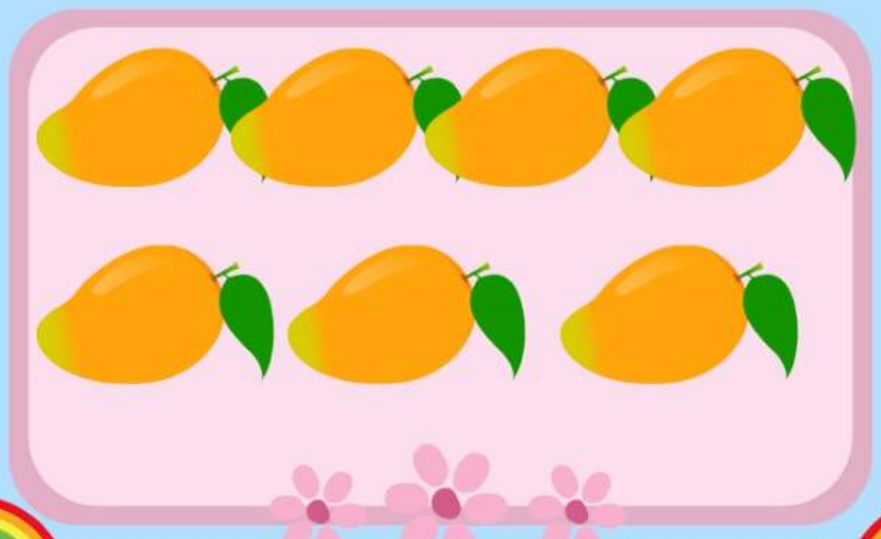

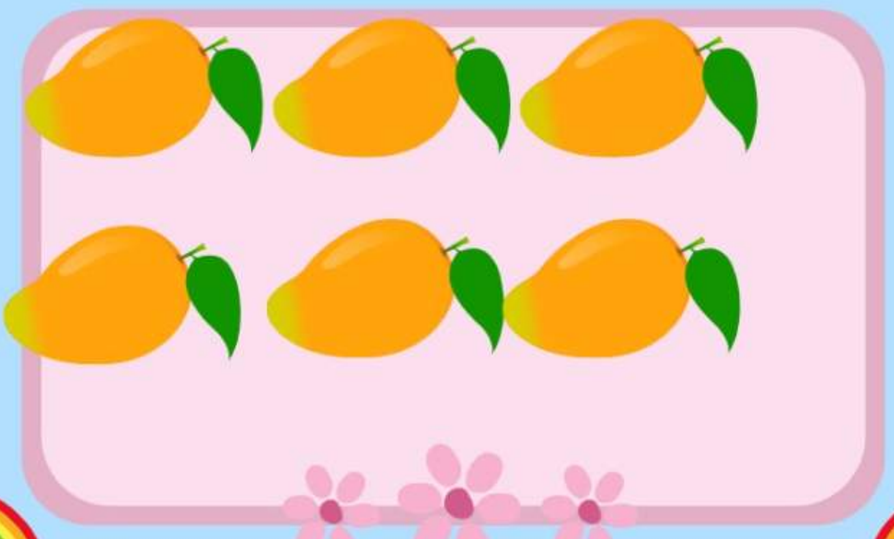

# Ayo Mengurutkan Bilangan !

## Lengkapilah urutan bilangan berikut

1 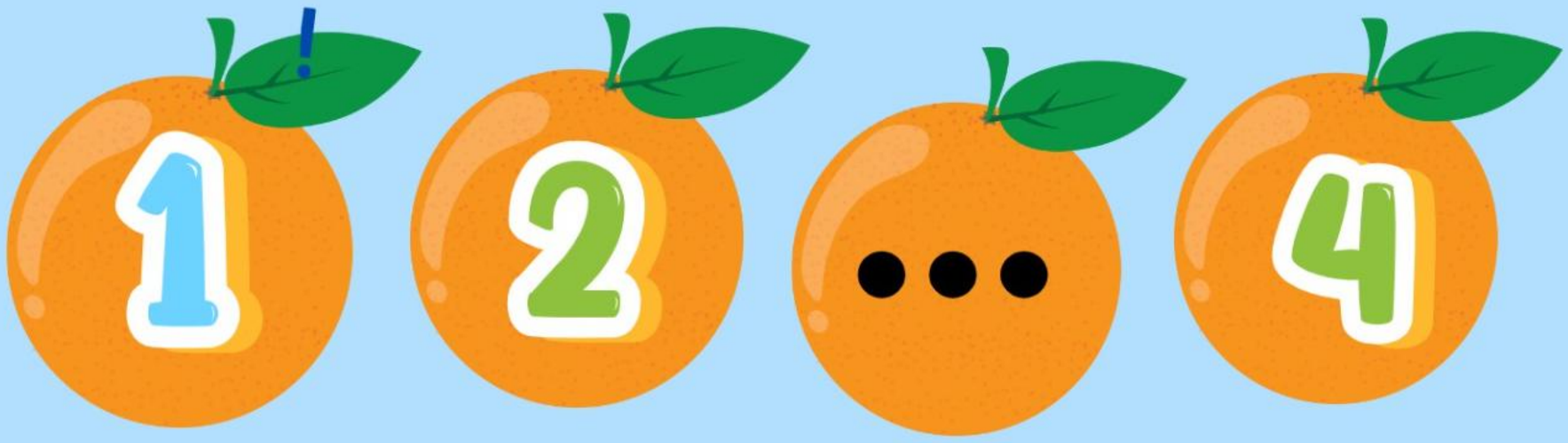


2 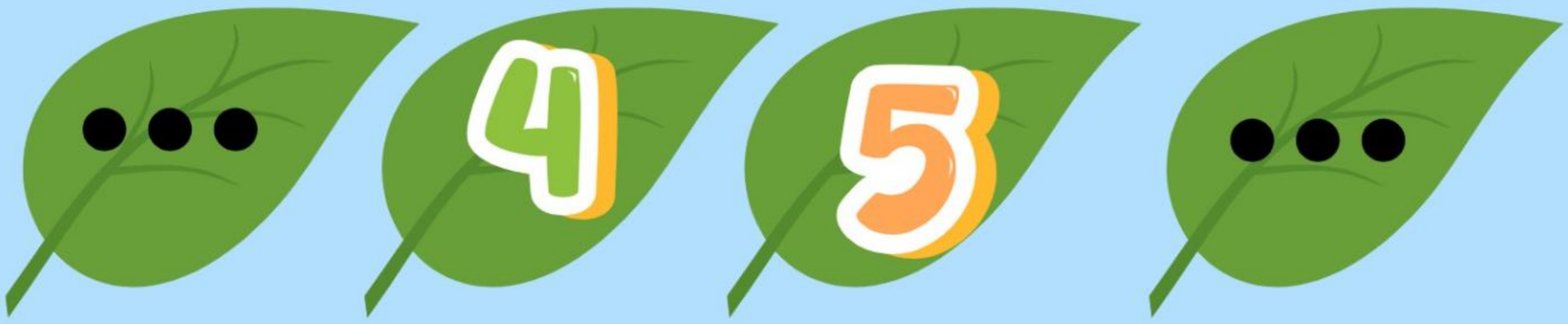


3 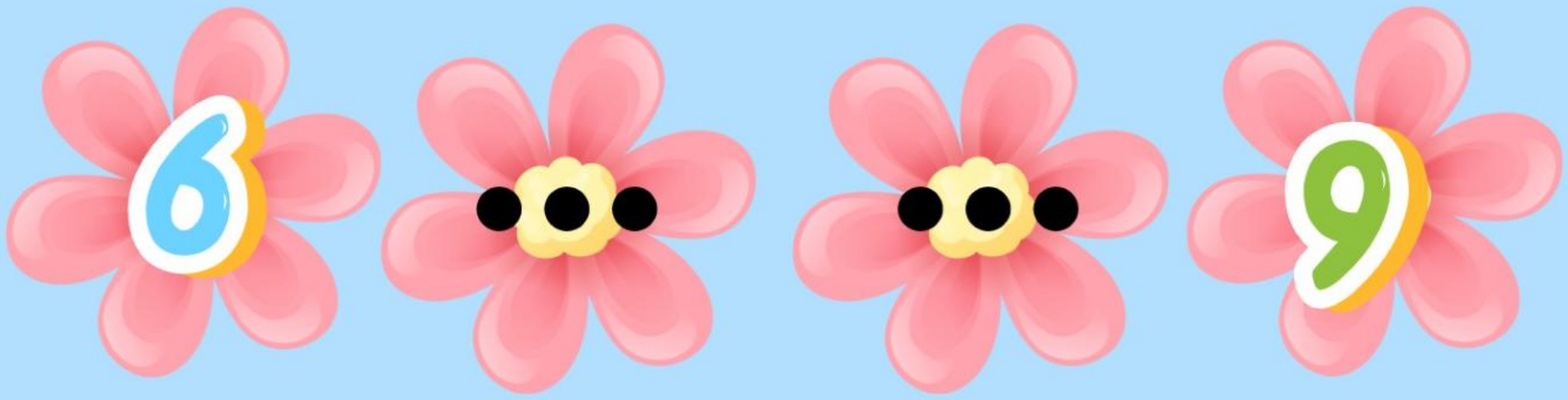


4 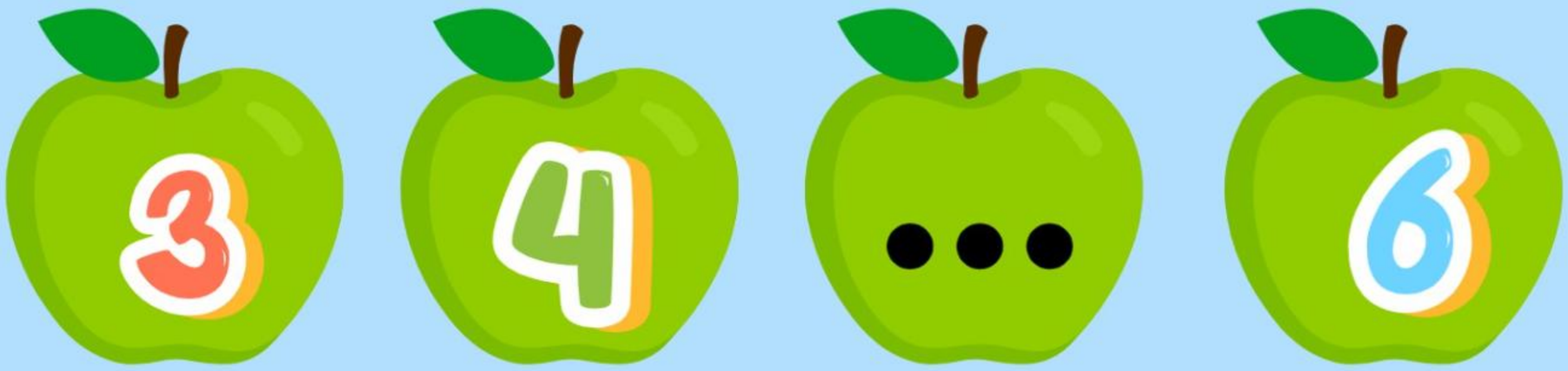


5 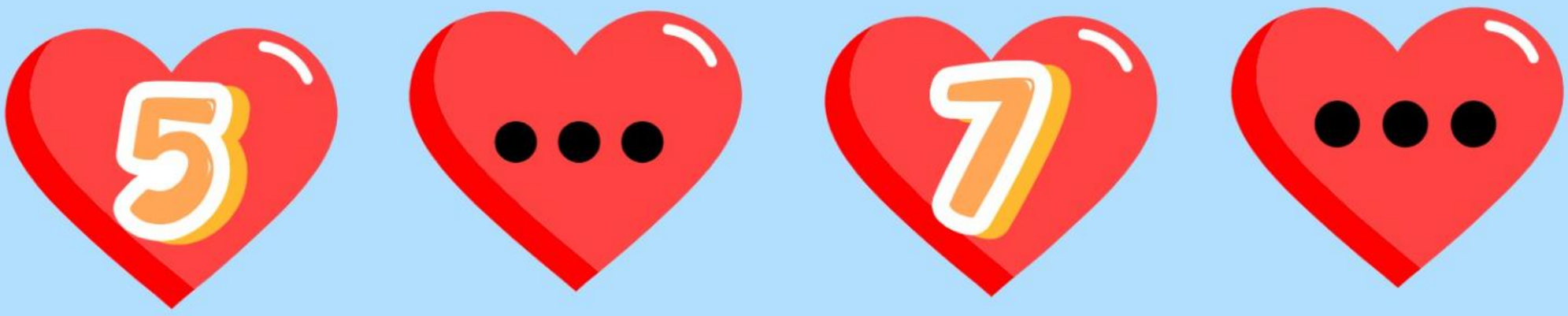

# Ayo urutkan bilangan berikut !

## Urutkan bilangan berikut dari angka terbesar !

a 2 1 5 3 4 =

b 4 6 8 7 5 =

c 6 2 9 5 1 =

d 5 7 10 6 11 =

## Urutkan bilangan berikut dari angka terkecil !

a 4 1 7 5 2 =

b 6 3 8 4 7 =

c 2 4 9 1 5 =

d 14 27 16 23 19 =

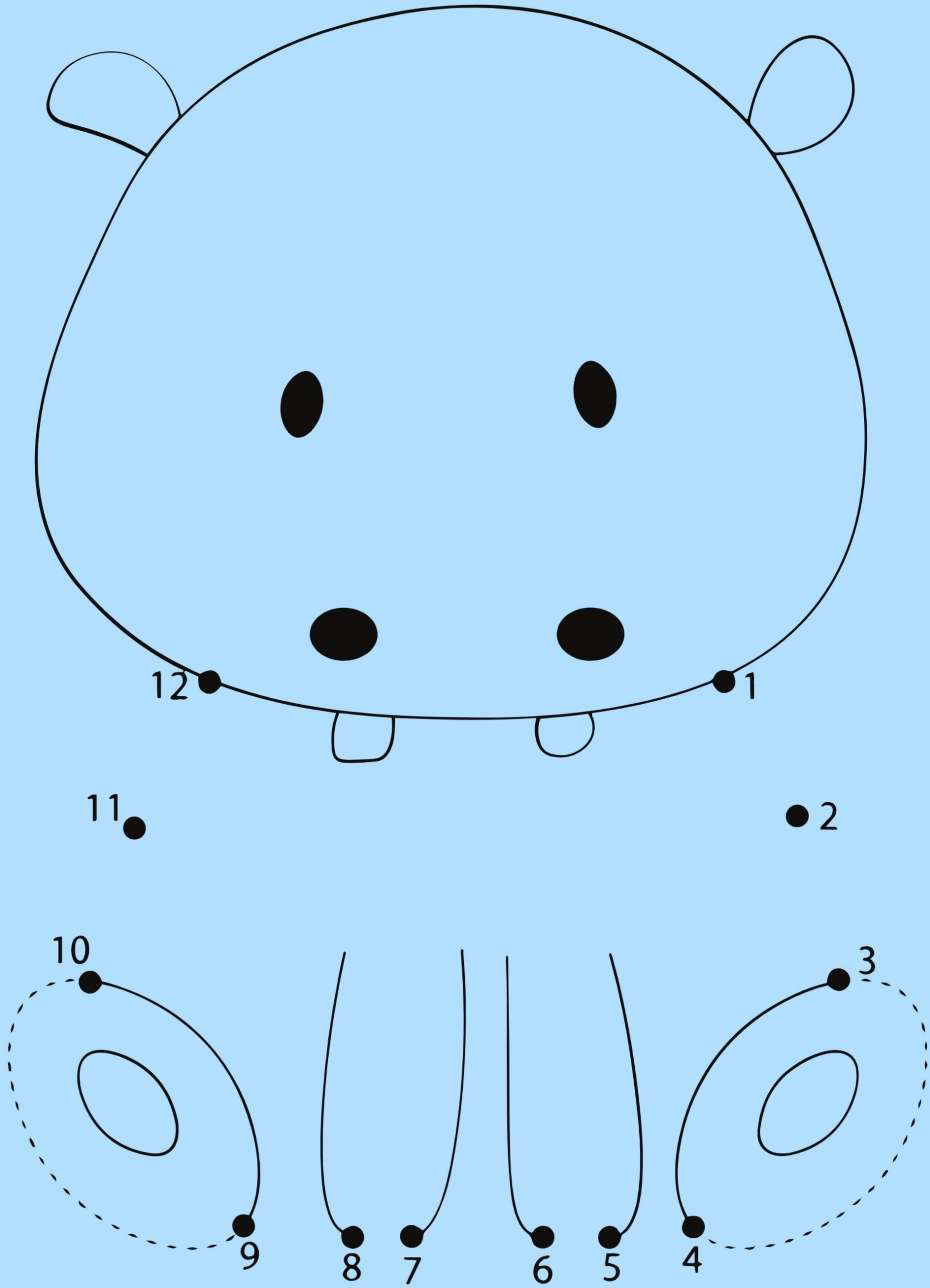

Hubungkan bilangan-bilangan berikut mulai dari angka 1 secara berurutan.Gambar apa yang kalian temukan?

# Temukan Pasangan Bilangan berikut !

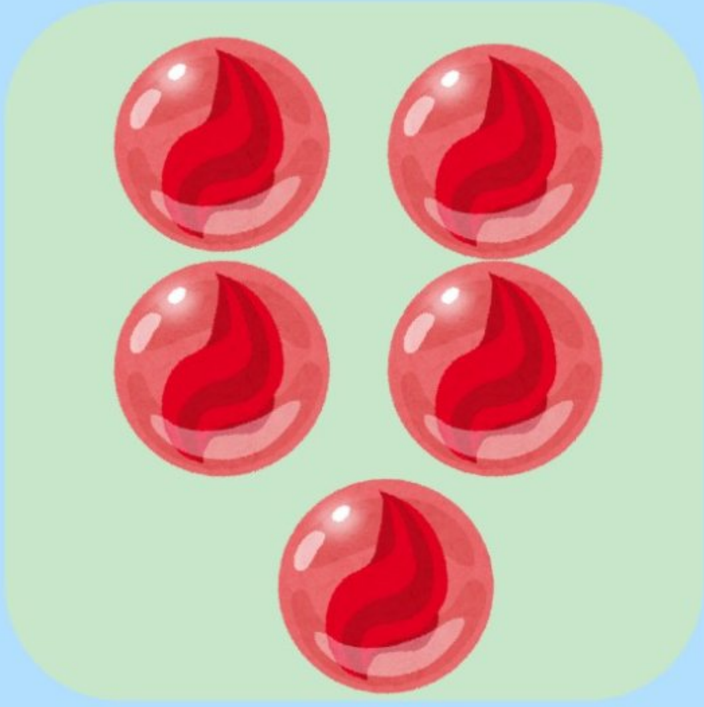

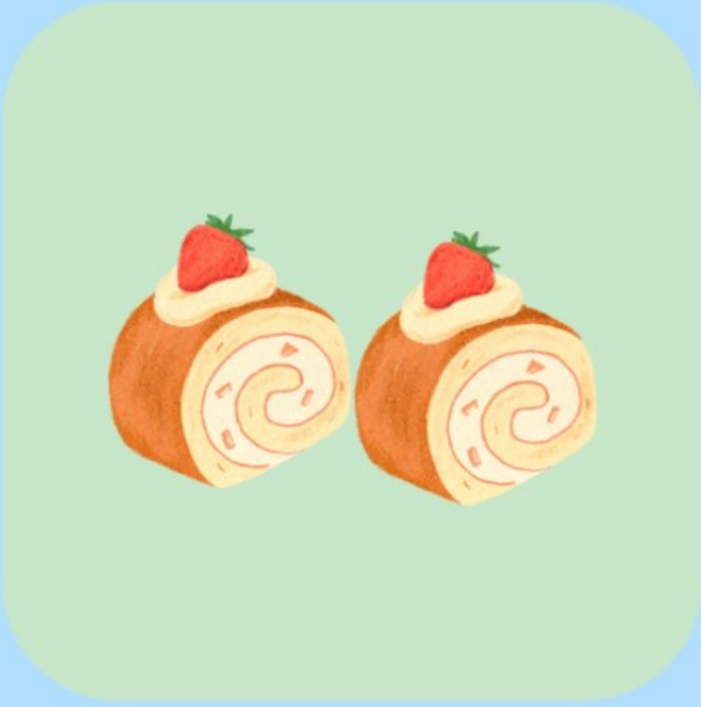

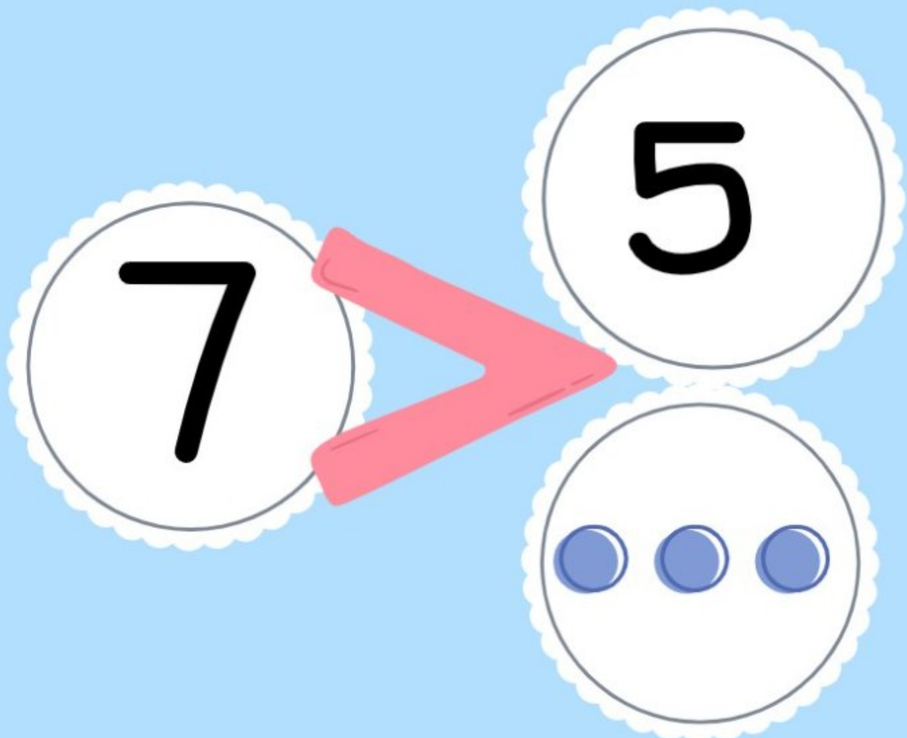


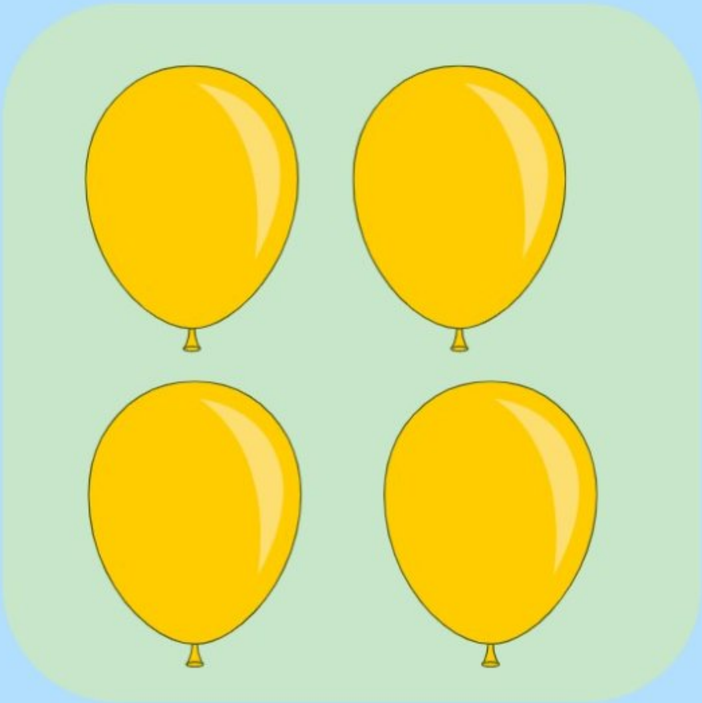

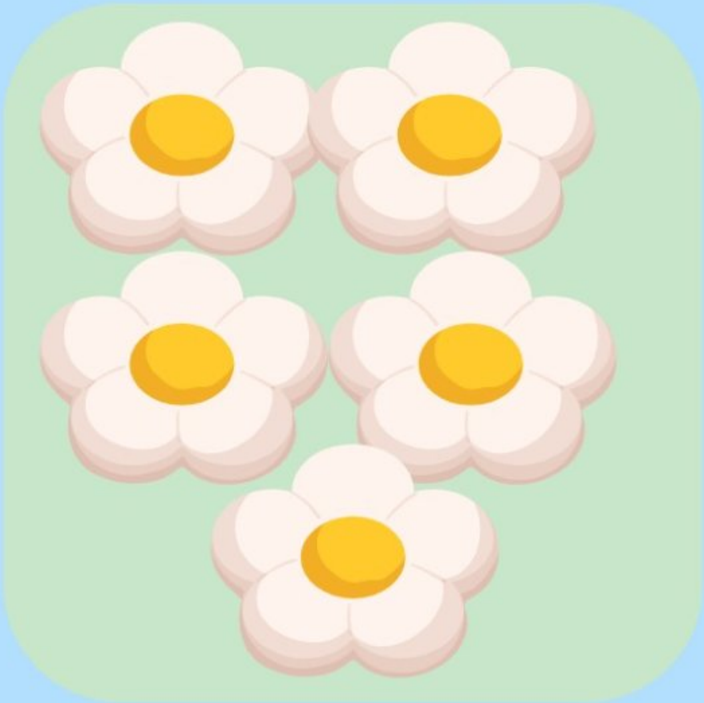

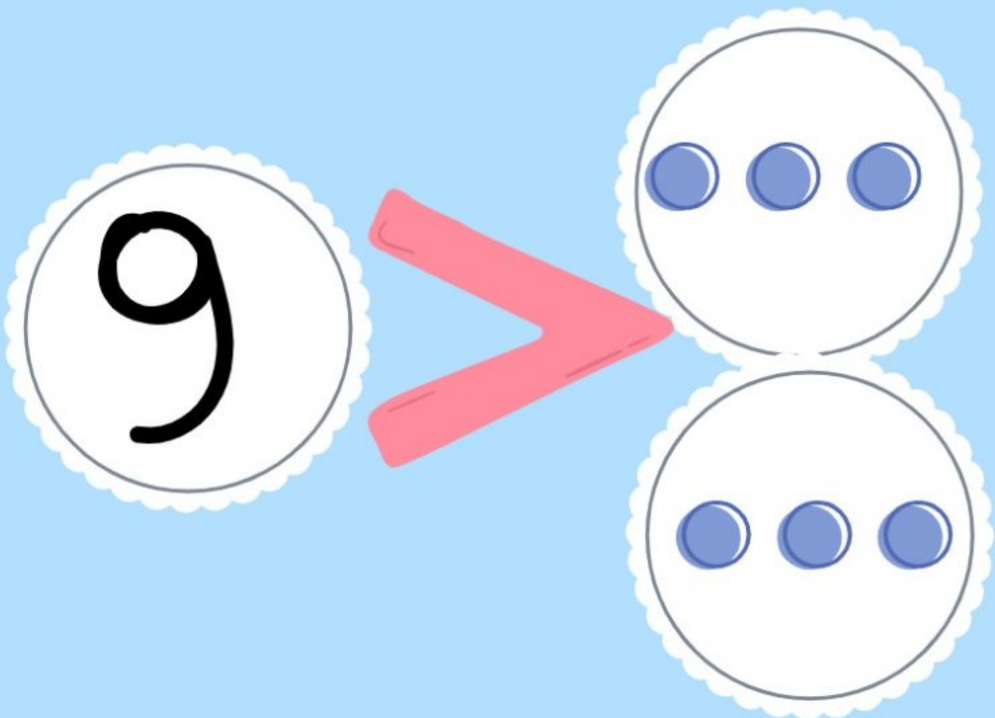

# Pasangkan dua bilangan yang jumlahnya 6 !

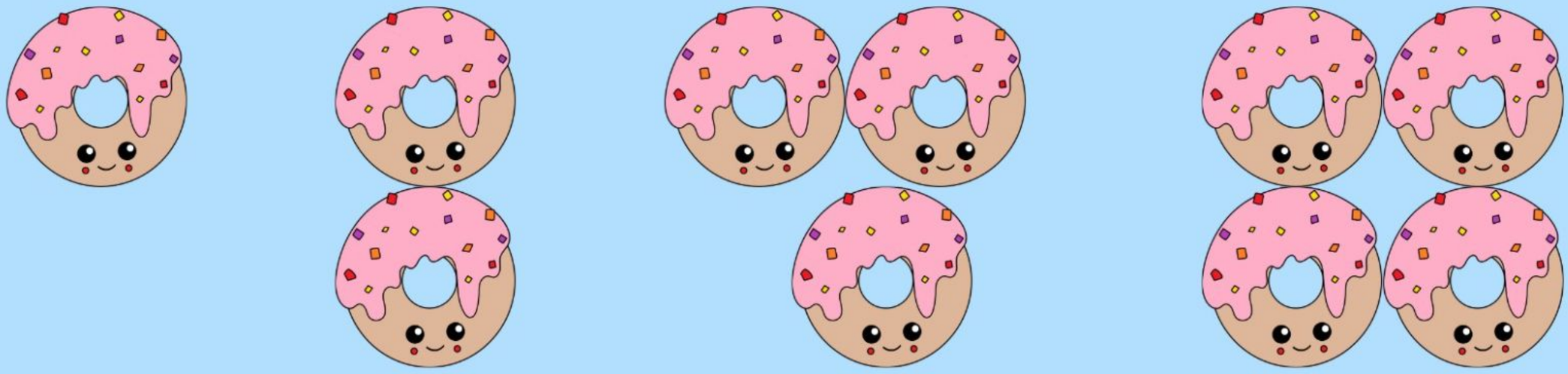

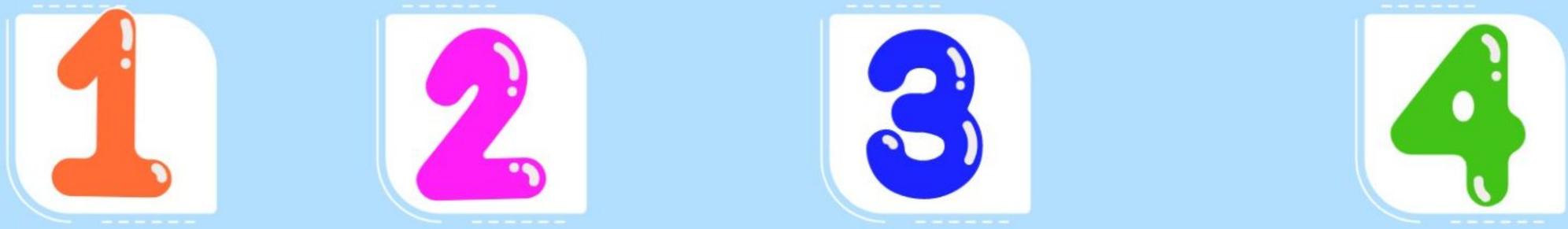


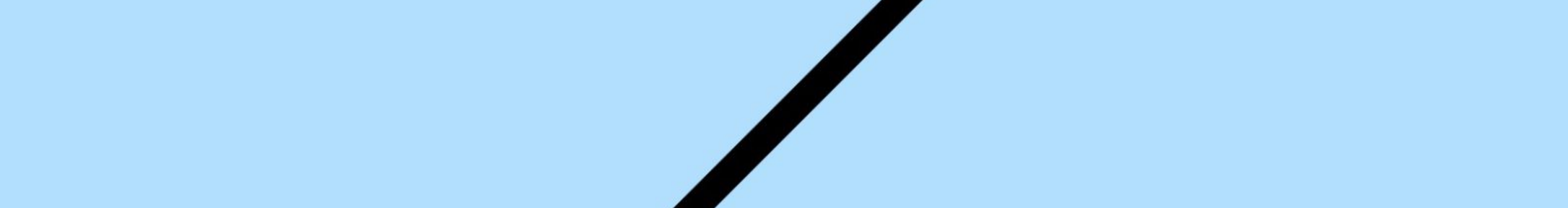


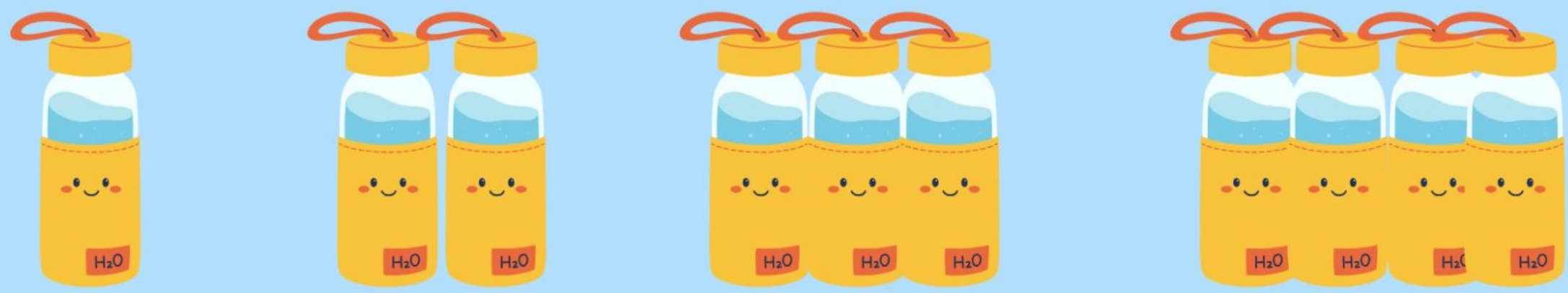

# Lengkapi setiap kalimat di bawah ini dengan benar !

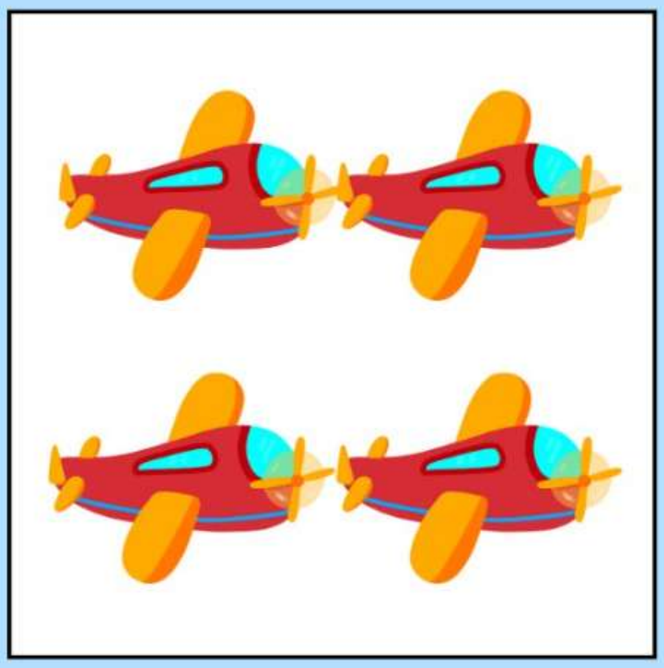

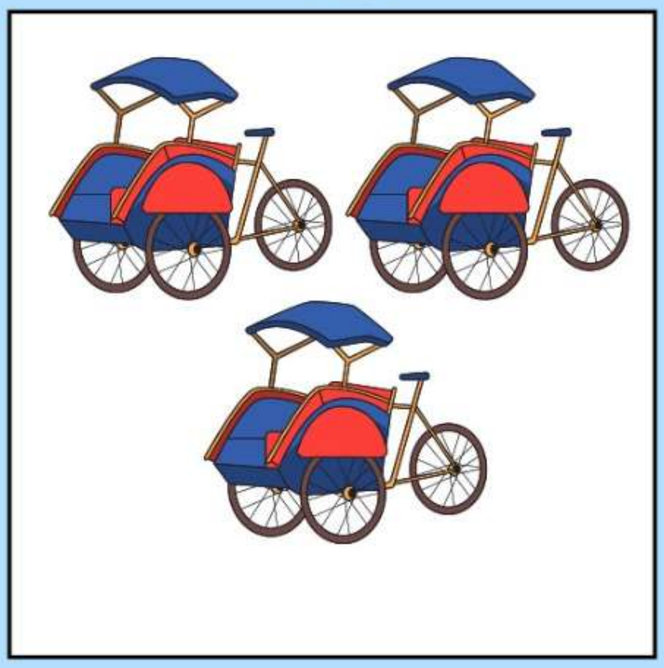

- Ada ..... pesawat
- Ada ..... Becak
- Pesawat dan becak ada.....

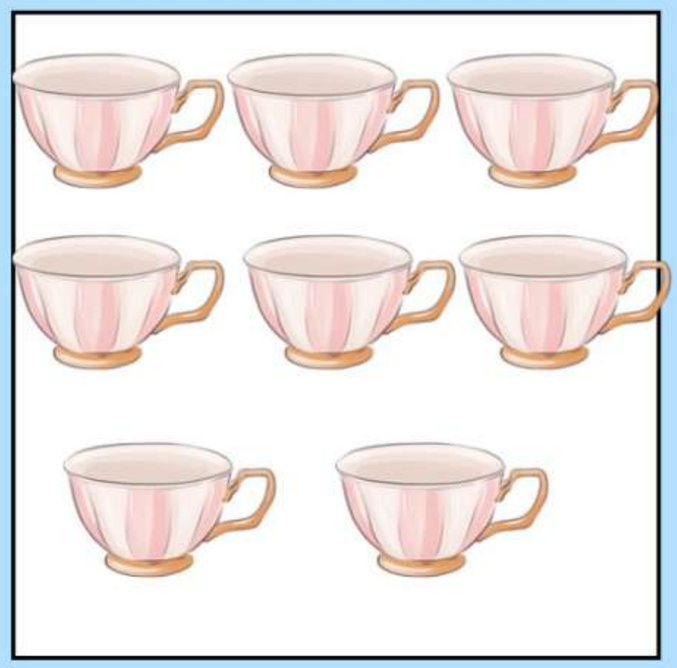

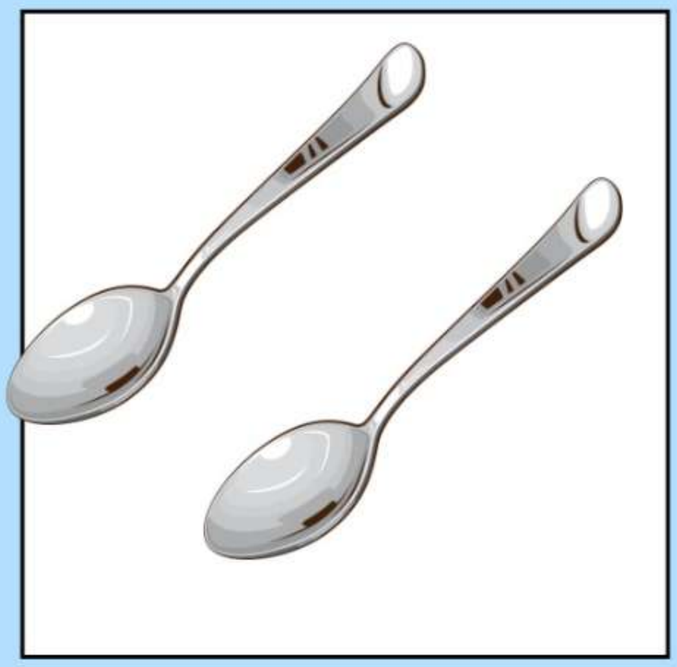

- Ada ..... cangkir
- Ada ..... sendok
- Cangkir dan sendok ada.....

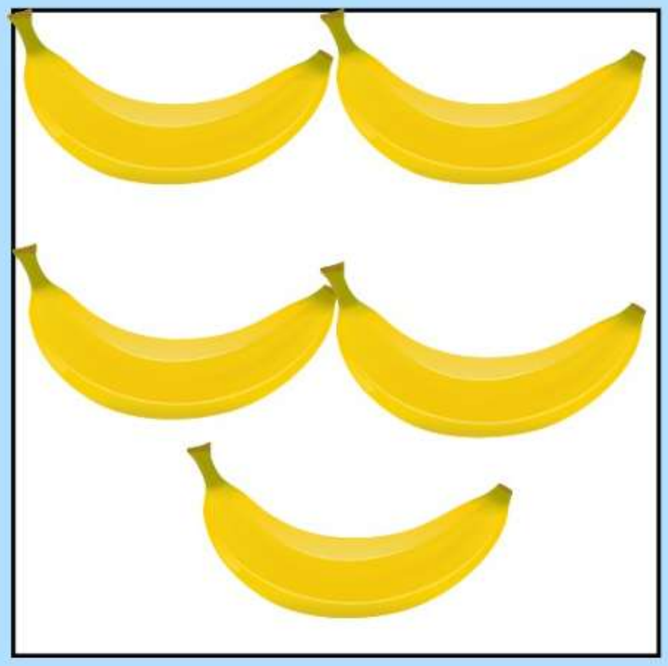

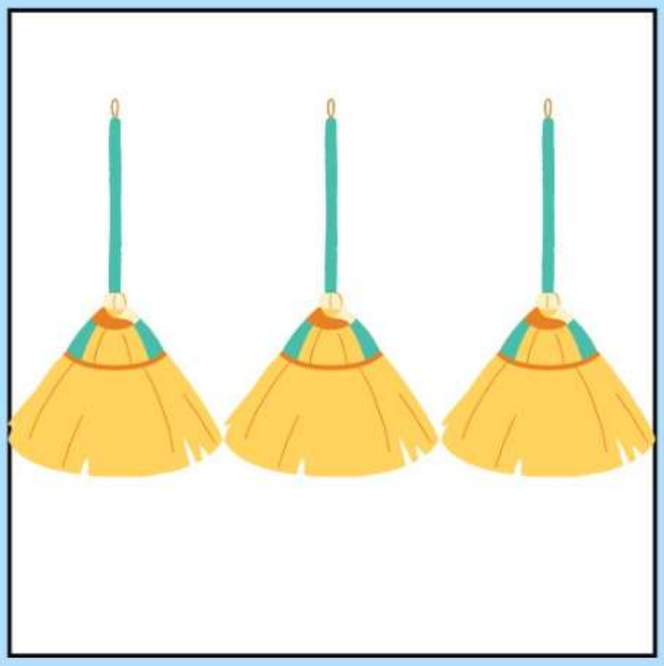

- Ada ..... pisang
- Ada ..... sapu
- Pisang dan sapu ada.....

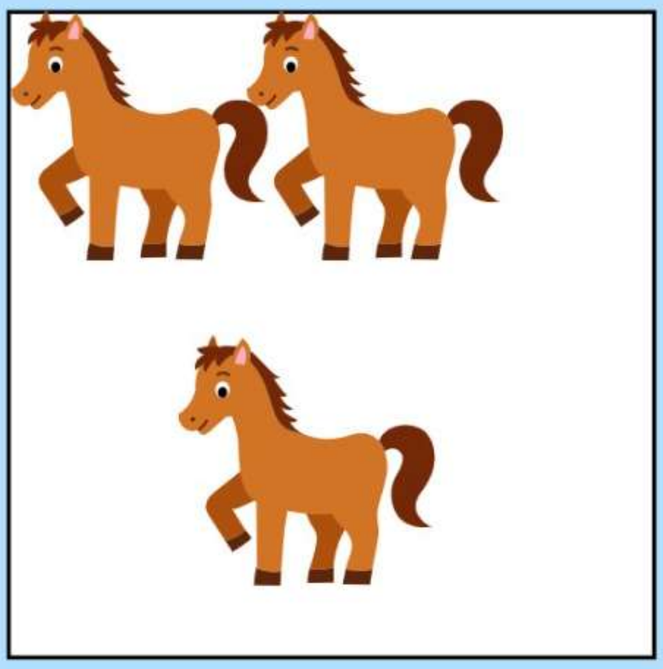

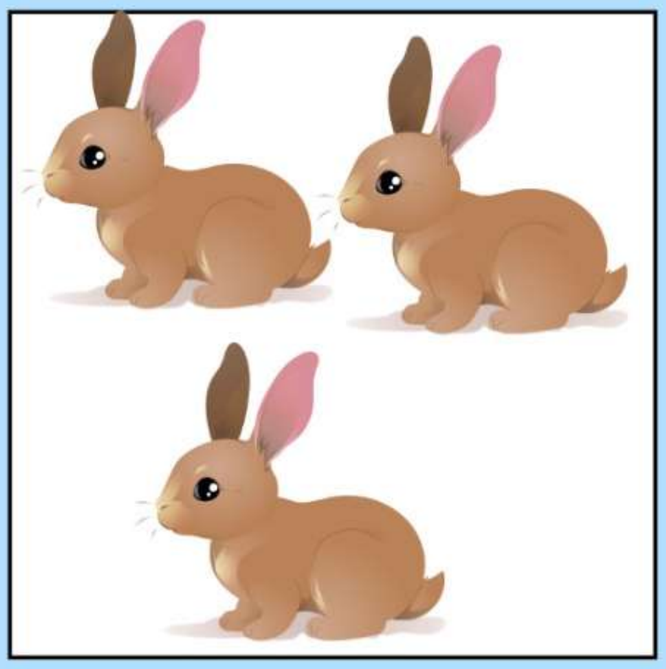

- Ada ..... Kuda
- Ada ..... kelinci
- Kuda dan kelinci ada.....

# Isilah titik -titik berikut !

a

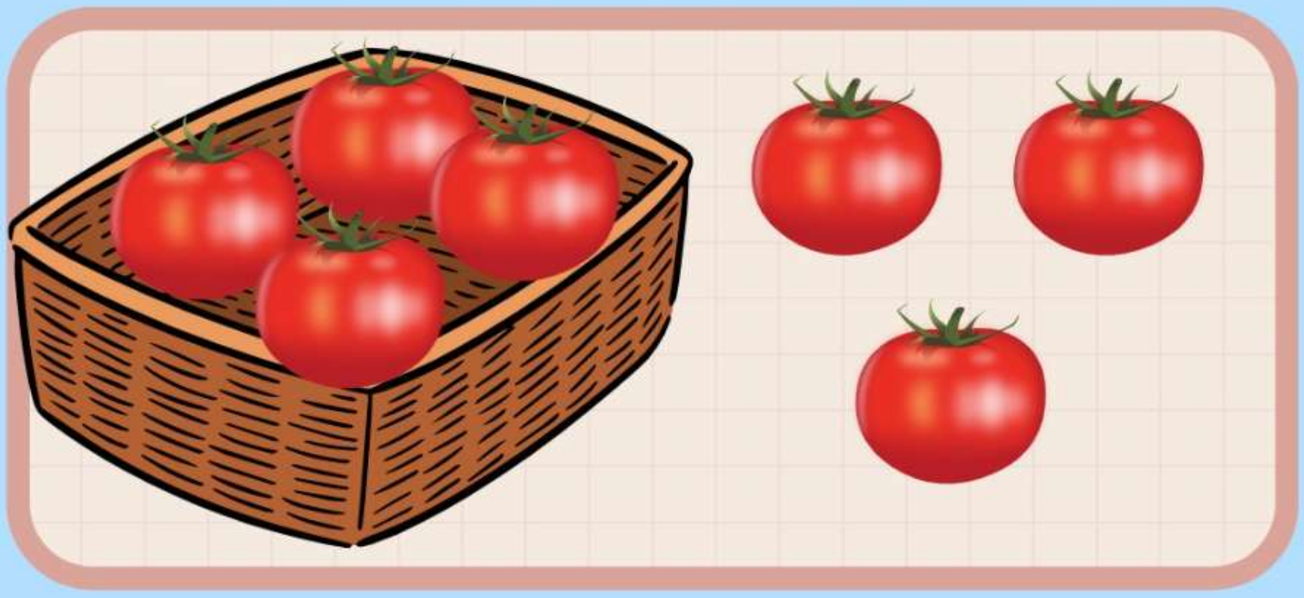

Semuanya ada ..... tomat

b

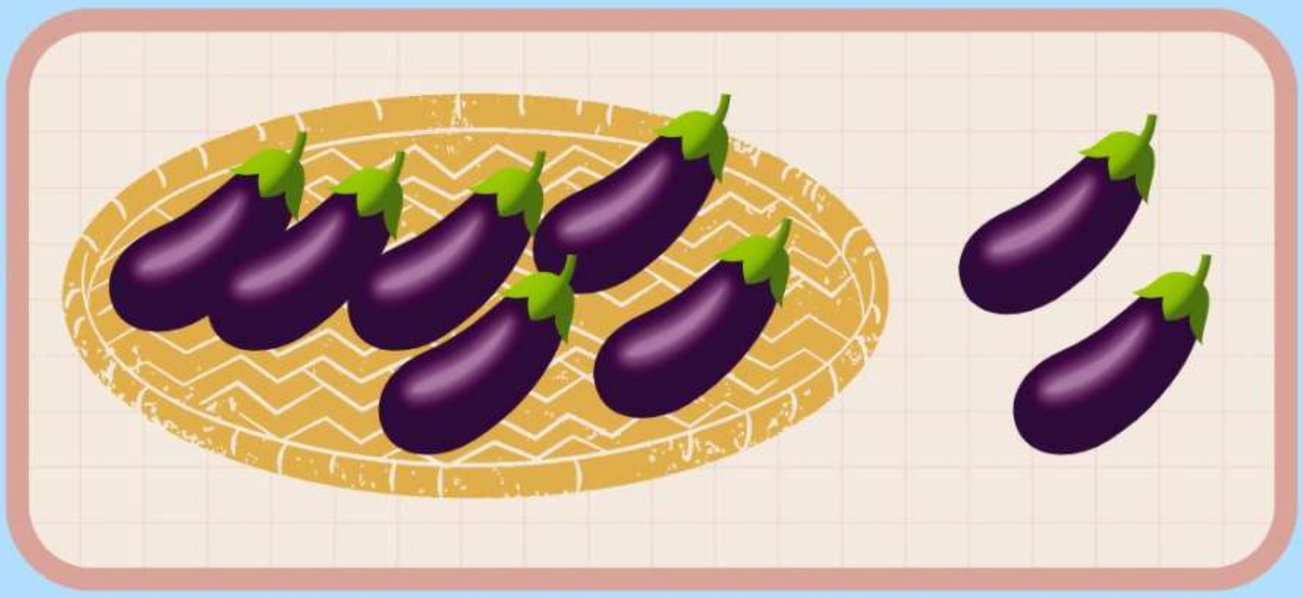

Semuanya ada ..... terong

c

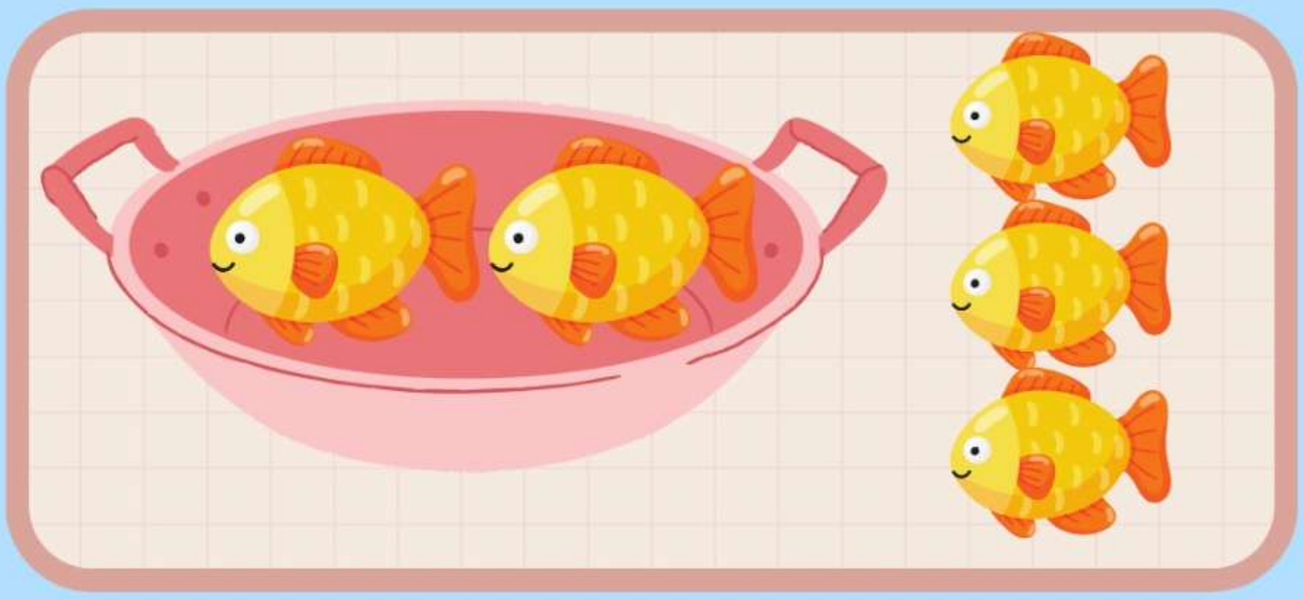

Semuanya ada ..... ikan

d

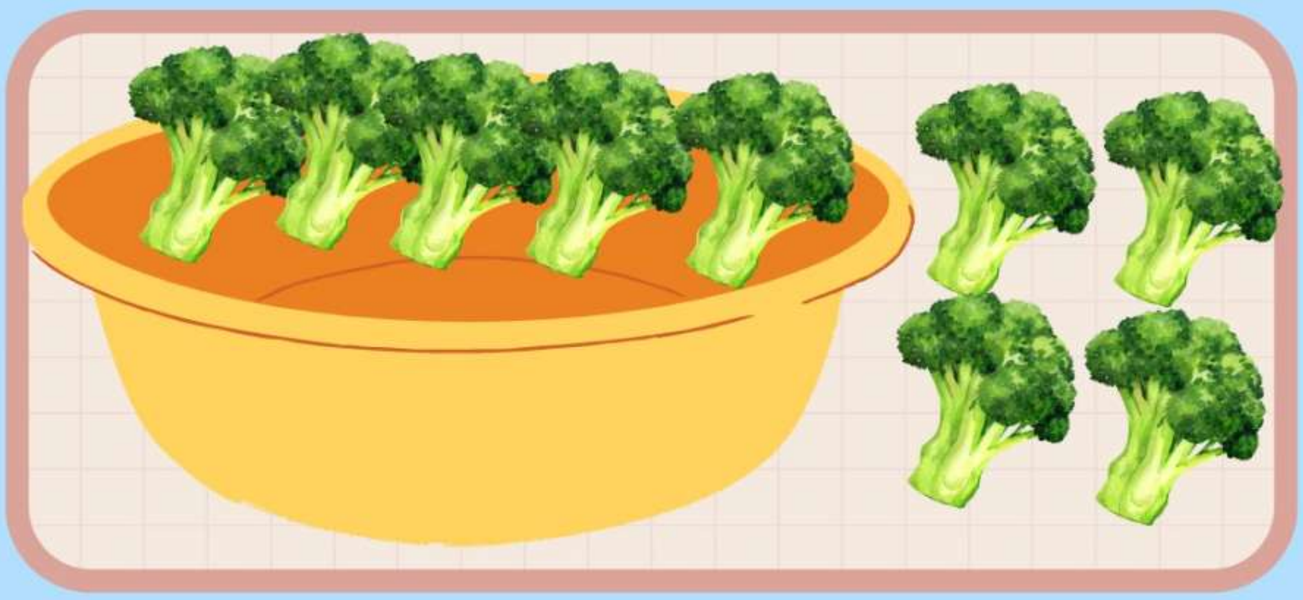

Semuanya ada ..... brokoli

e

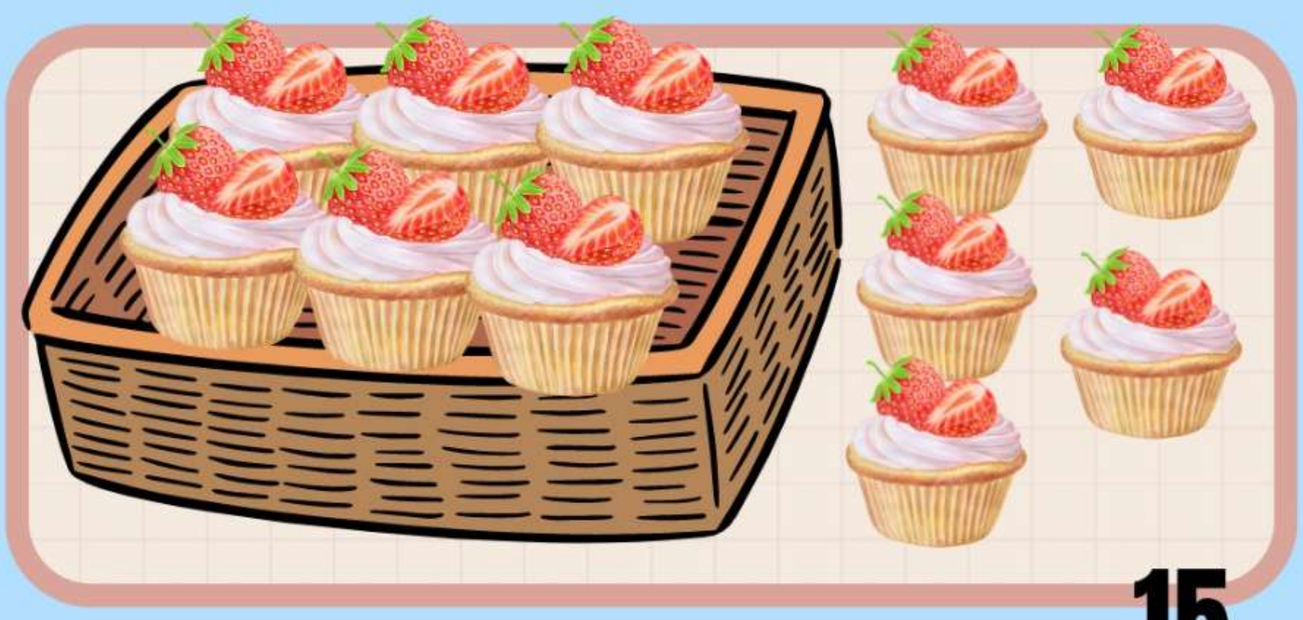

Semuanya ada ..... kue

# Tulislah operasi penjumlahannya !

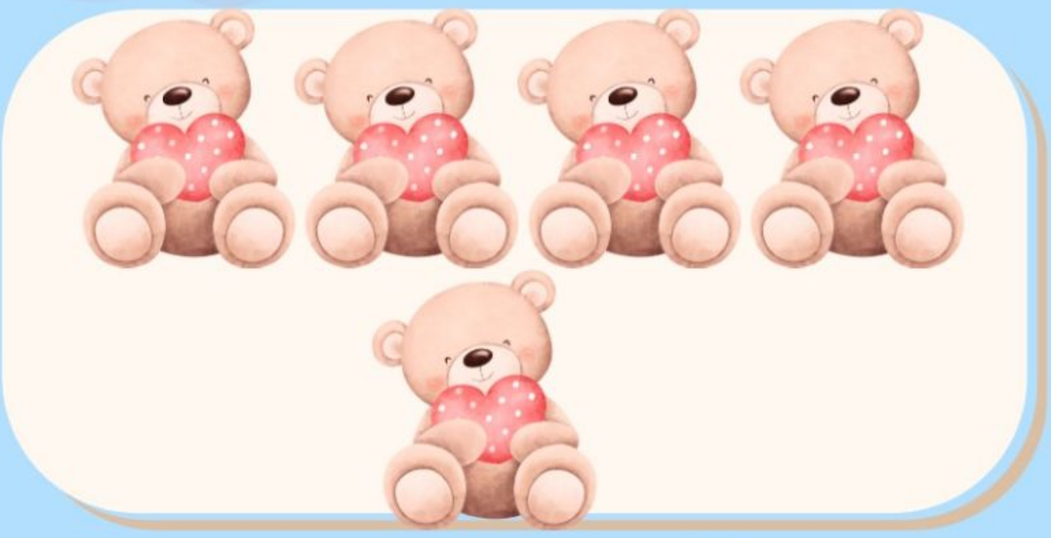

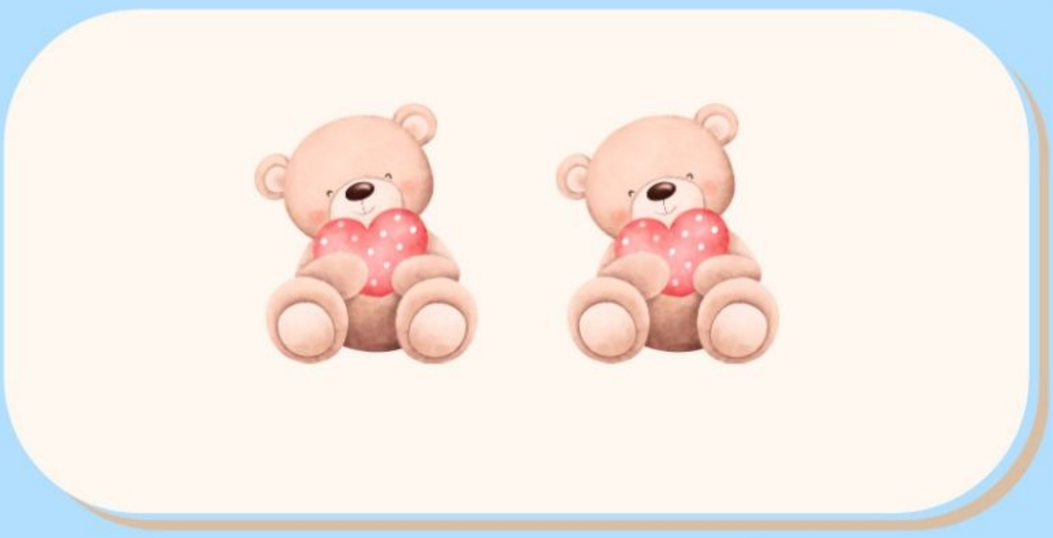

... + ... = 7

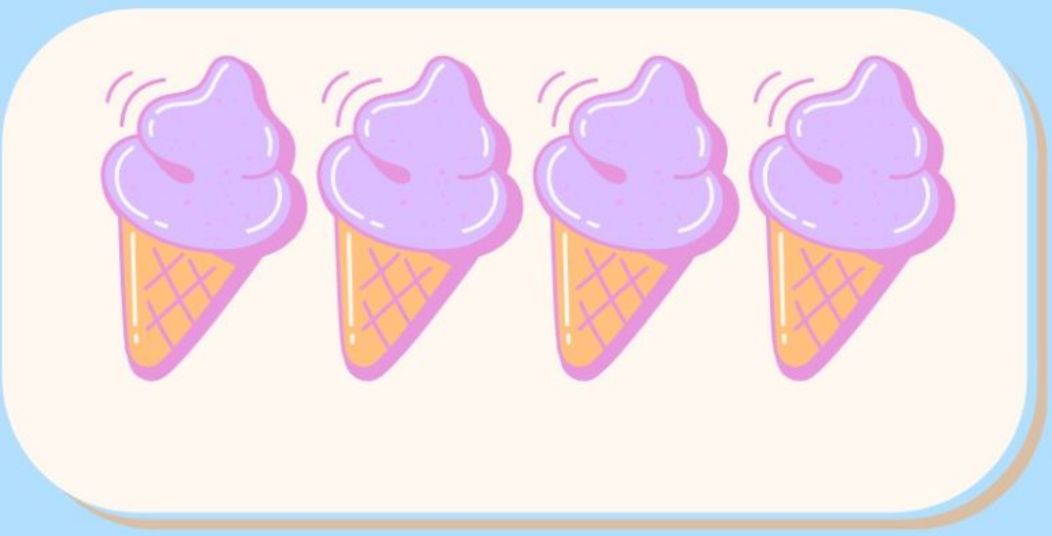

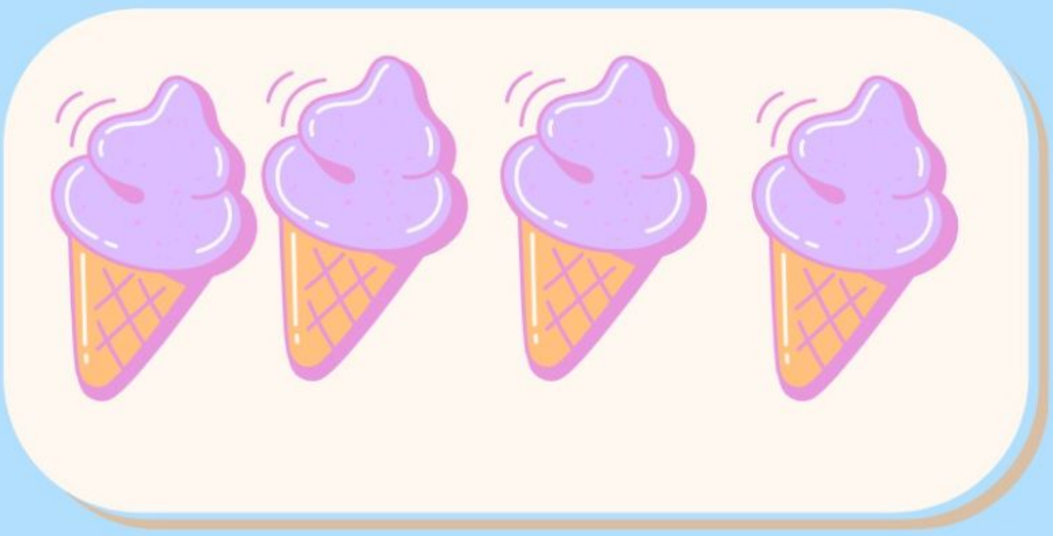

... + ... = 8

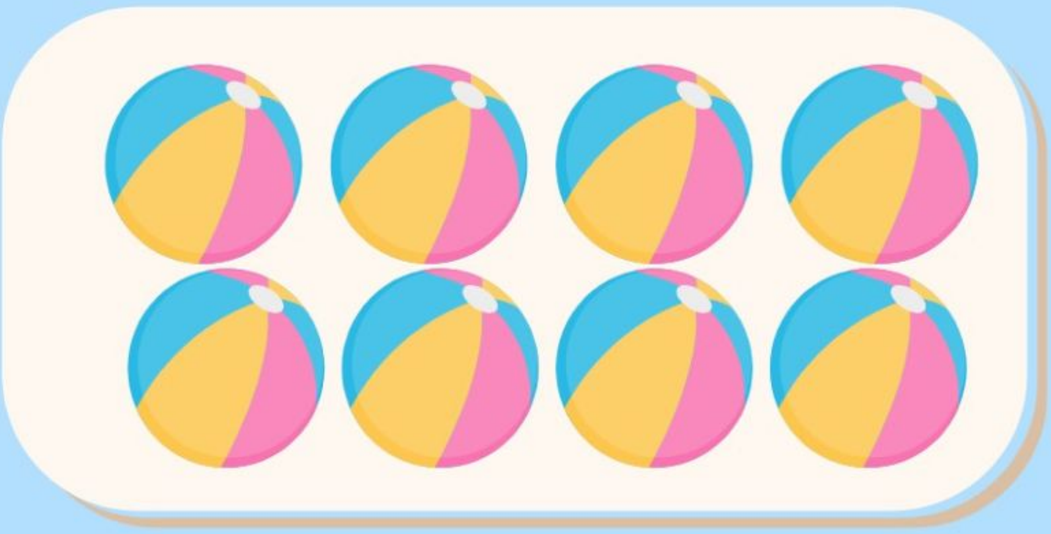

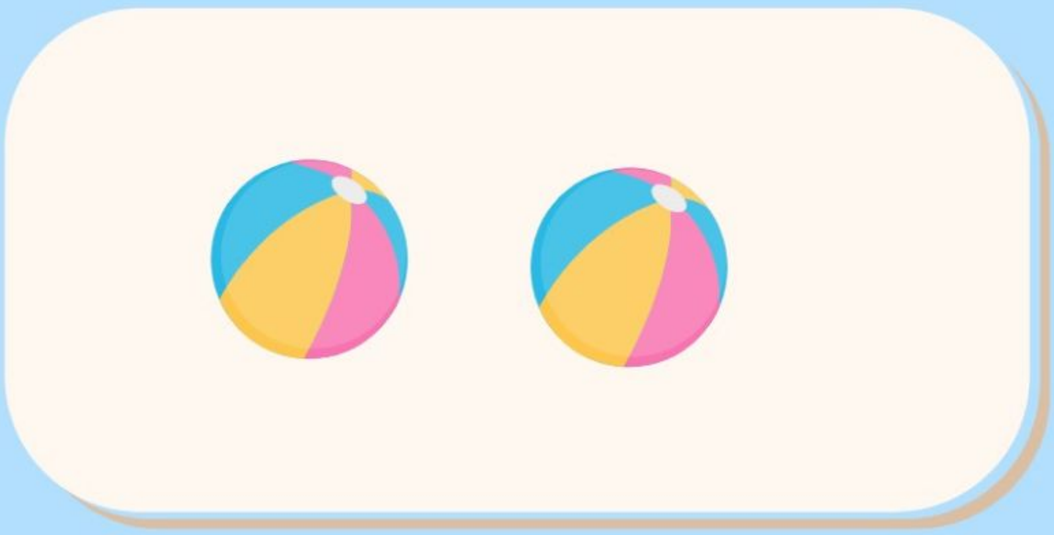

... + ... = 10

# Tulis hasil penjumlahannya !

9 + 1=...

3+6=...

2+5=...

7+ 3 =...

0 + 3 =...

9 + 1=...

3+ 3 =...

6 + 1 =...

1 + 3+5 =...

5 + 4 =...

2 + 3 =...

4 + 3 =...

0 +1 =...

2+ 3 =...

6 + 3 =...

5 + 3 =...

6+2 + 3 =...

2+ 2 + 3 =...

5+ 4 + 3 =...

2+1+ 3 =...

# Hitunglah soal di bawah ini,lalu warnailah setiap bagian sesuai petunjuk dibawah ini !

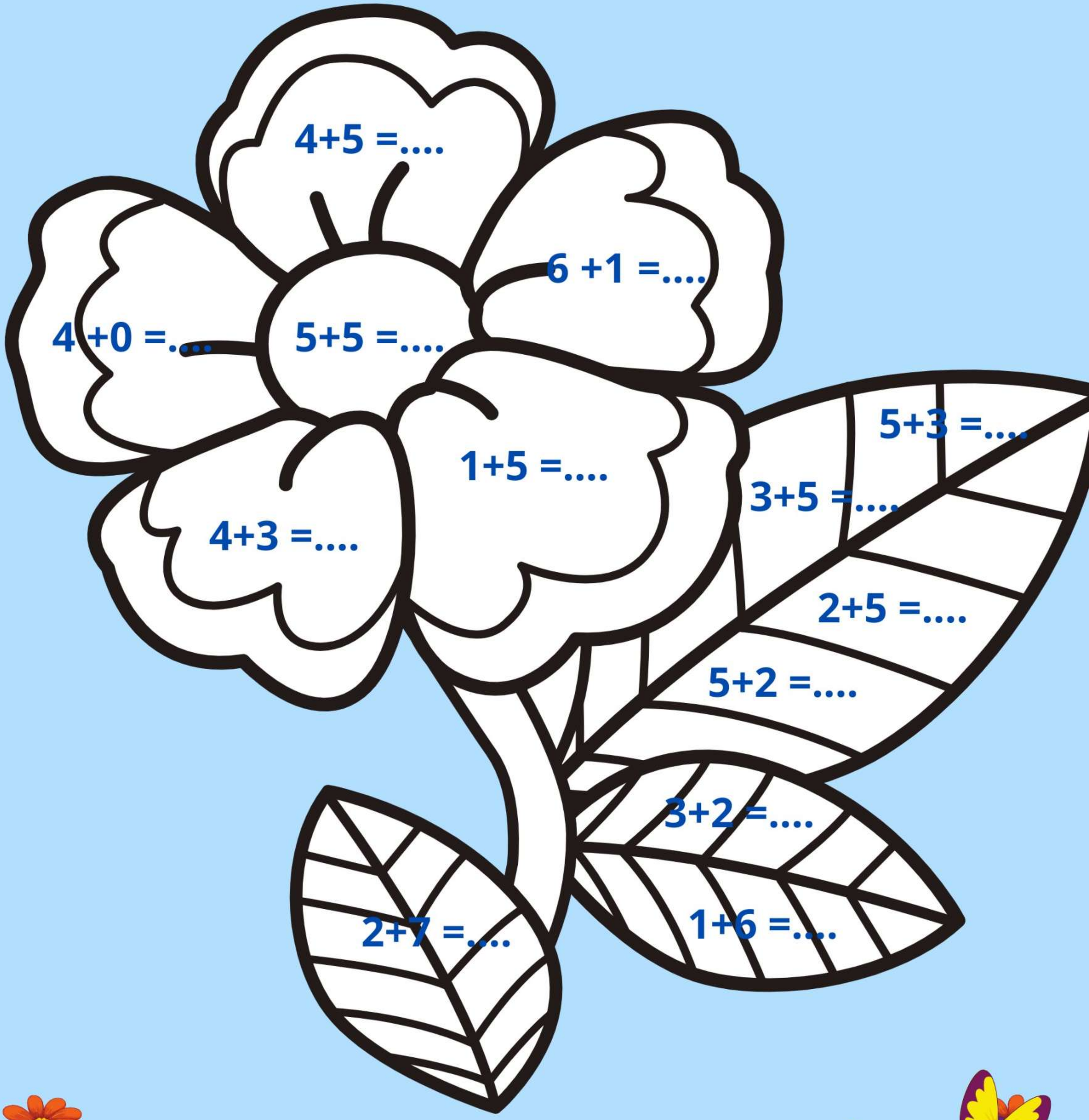

1 2 3 4 5 6 7 8 9 10

# Soal Cerita penjumlahan

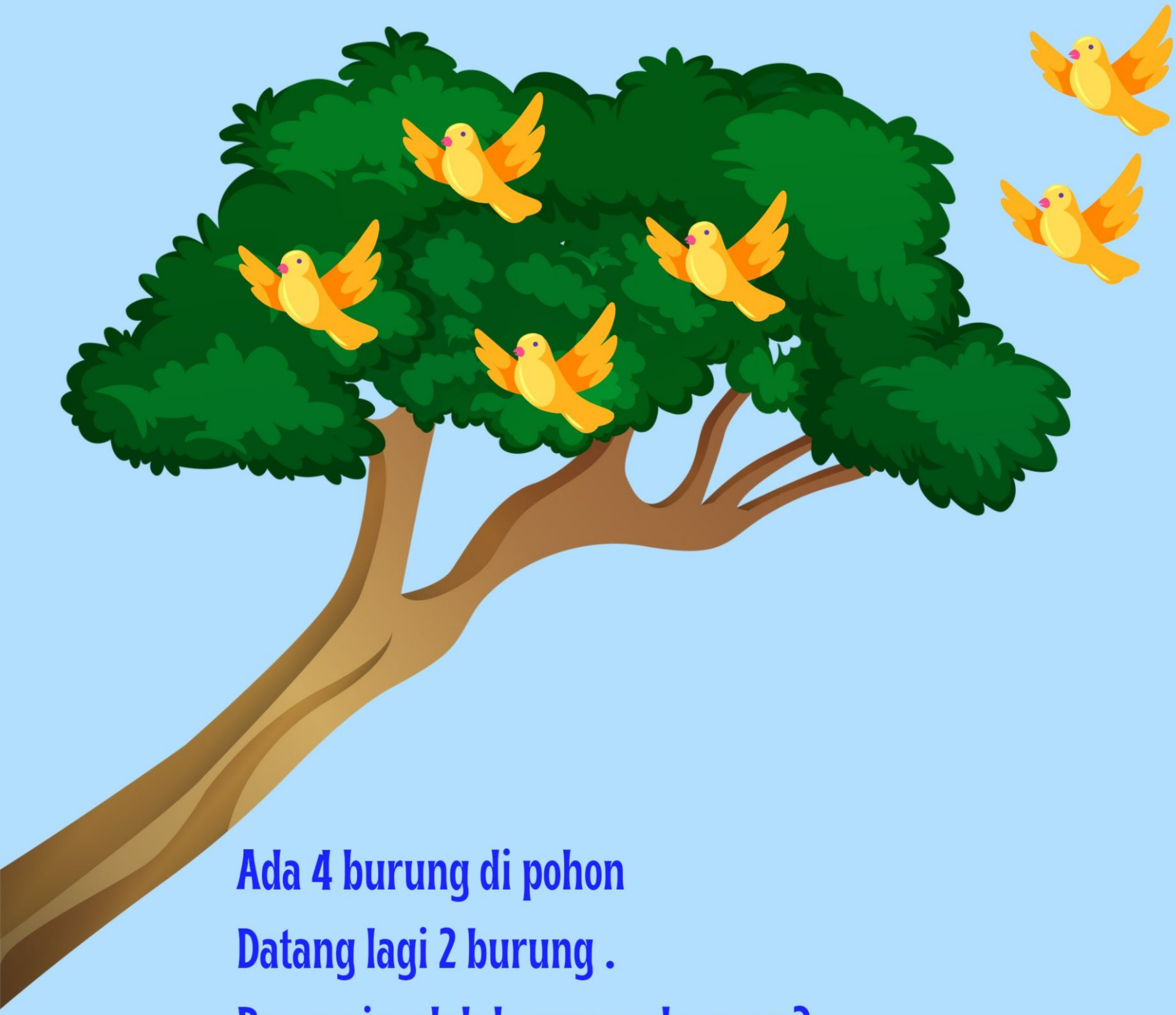

Ada 4 burung di pohon

Datang lagi 2 burung .

Berapa jumlah burung sekarang ?

Penyelesaian:

$$4 + 2 = 6$$

Jumlah burung ada 6

# Ayo kerjakan Soal dibawah ini !

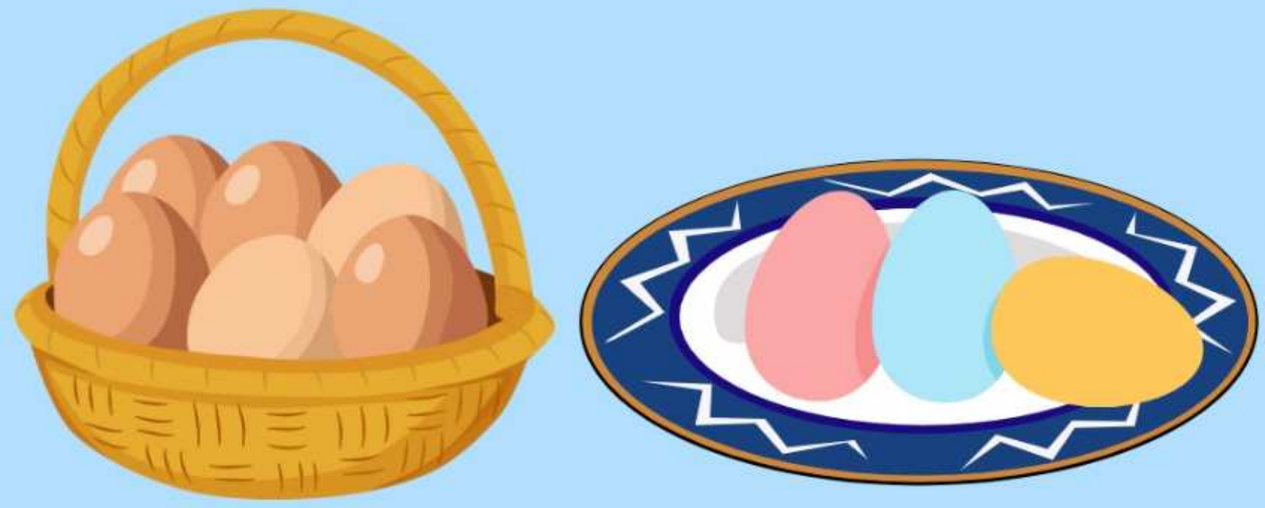

Ada 6 telur di dalam keranjang
Ada 3 telur di atas piring
Berapa semua telur ? .....

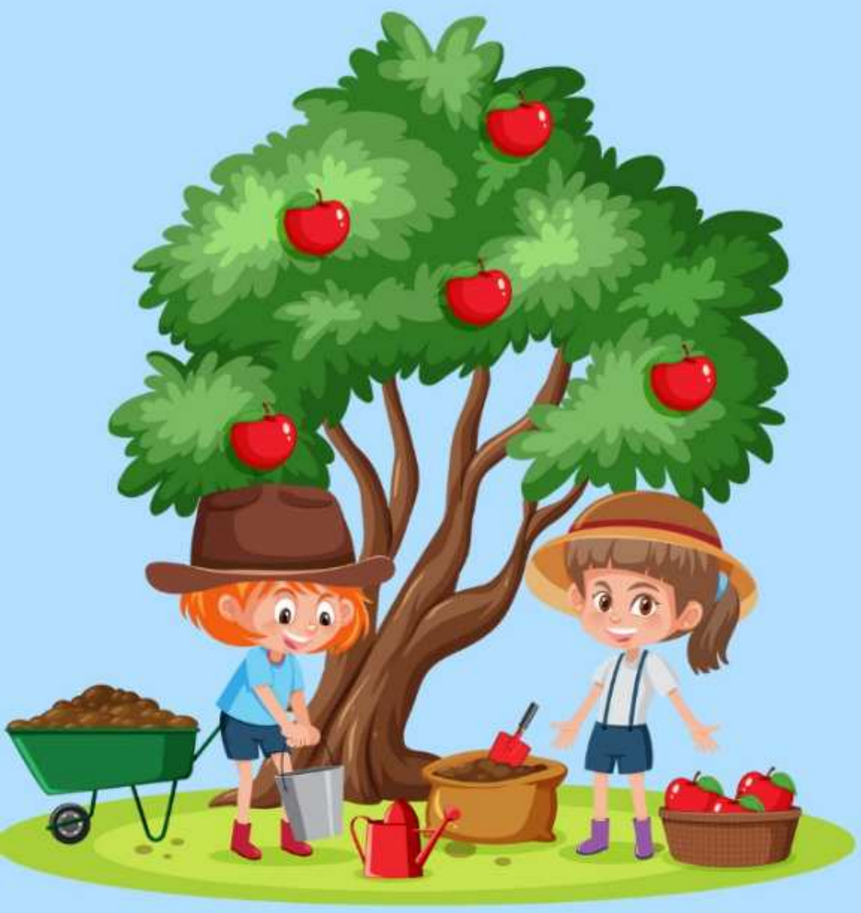

Ada 4 buah apel di atas pohon .
Ada 3 buah apel didalam keranjang
Berapa jumlah semua buah apel ?.....

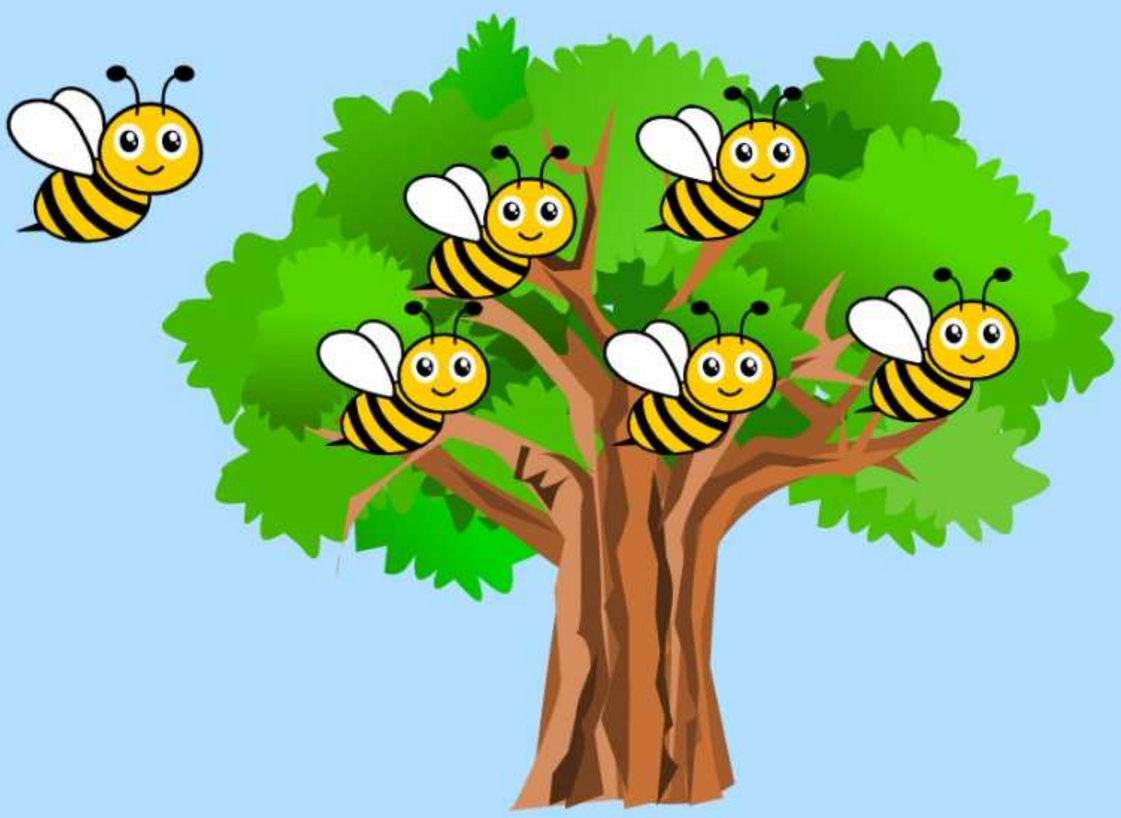

Ada 5 lebah di atas pohon .
kemudian datang 1 lebah
Berapa jumlah semua lebah?.....

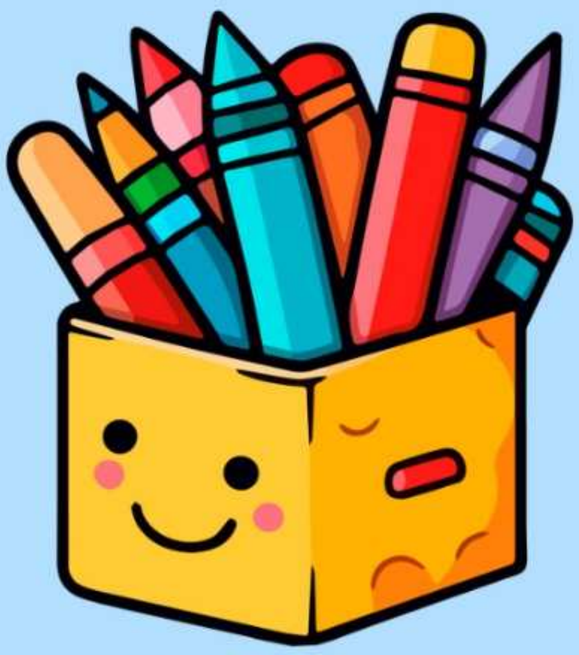

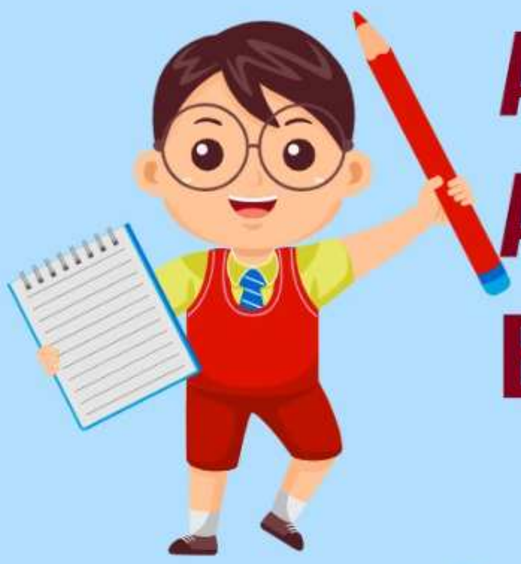

Ada 8 pensil dalam kotak.
Ada 1 pensil yang di pegang Adi
Berapa jumlah semua pensil?.....

# Lengkapi operasi pengurangan berikut!

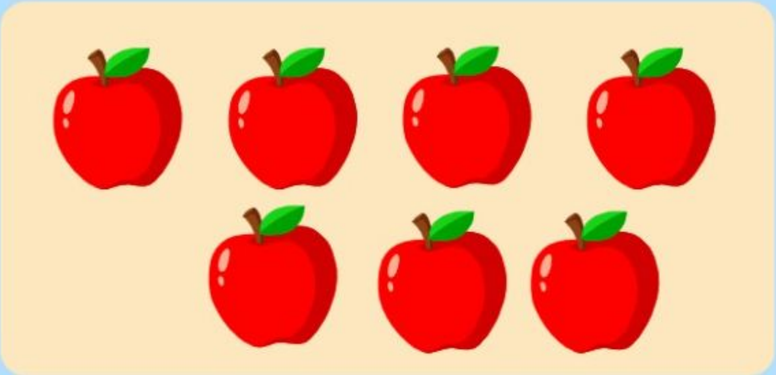

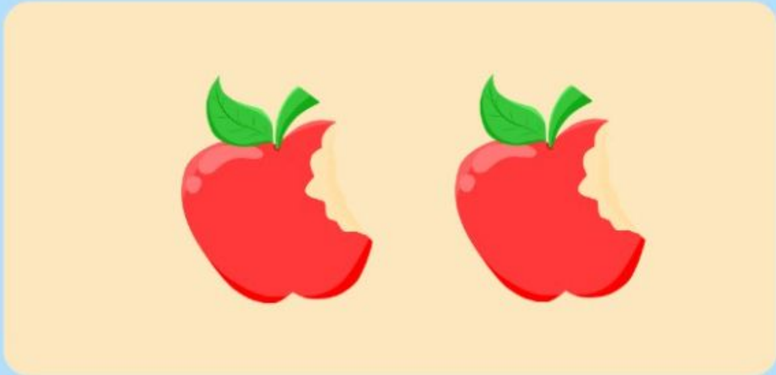

7 − 2 = ...

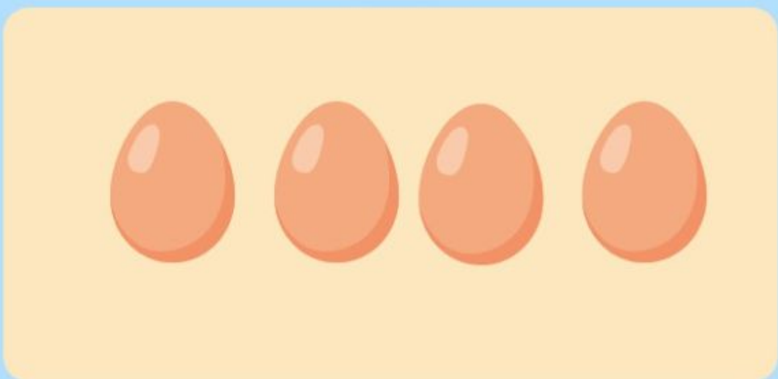

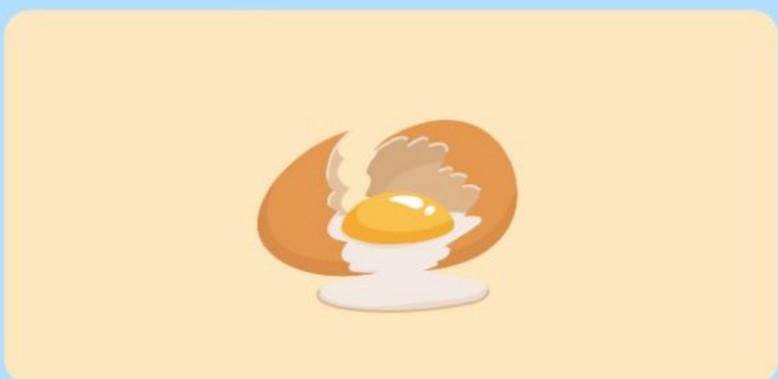

4 − ... = 3

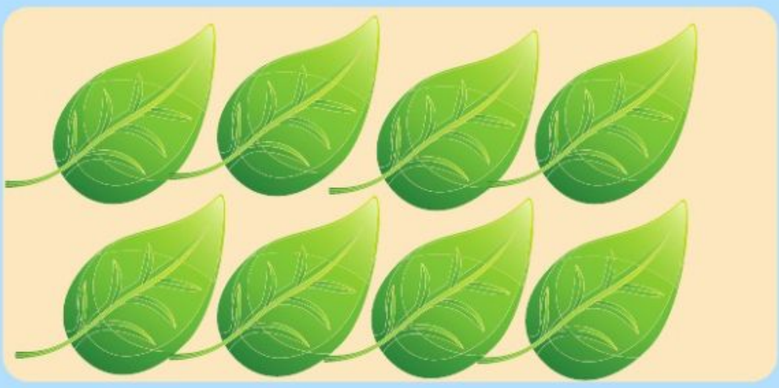

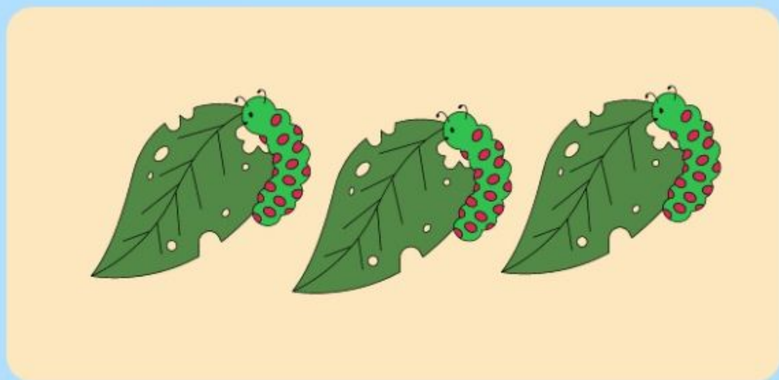

8 − ... = ...

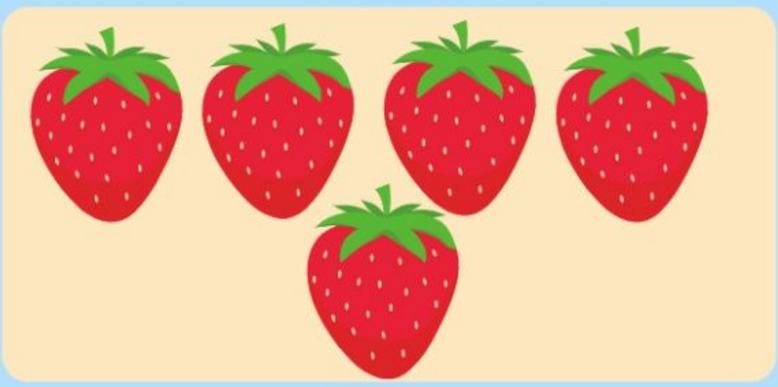

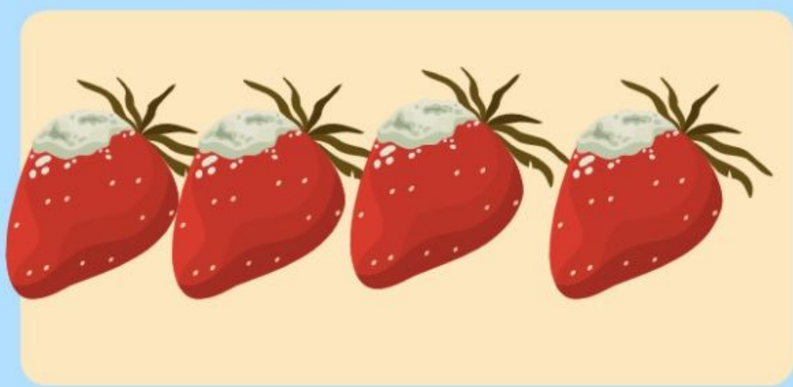

... − 4 = ...

# Tulislah Operasi pengurangan operasi pengurangan berikut!

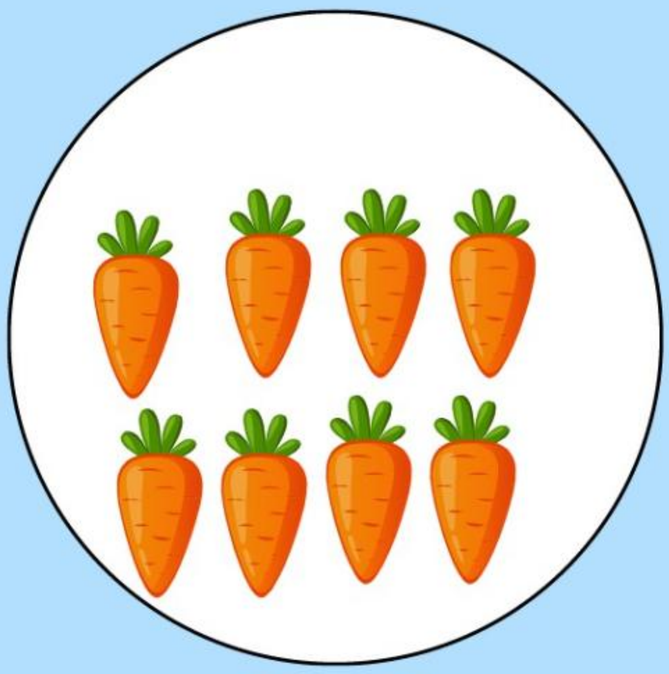

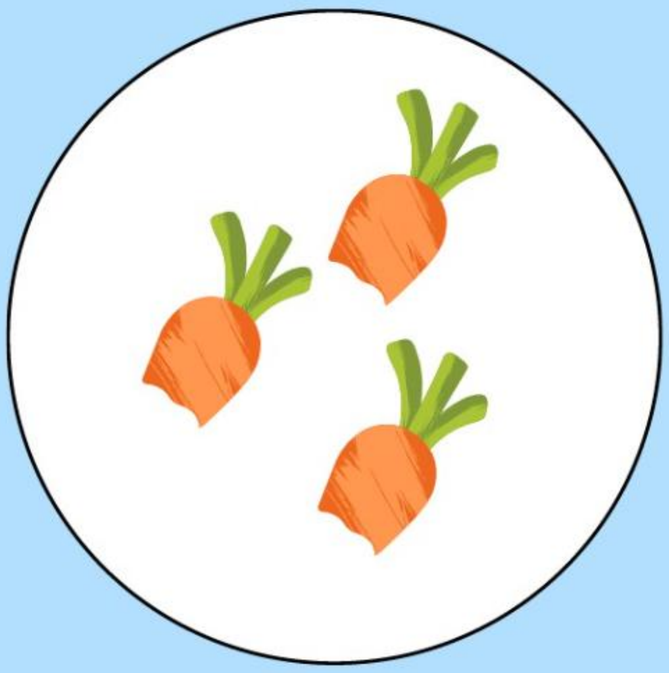

... − ... = ...

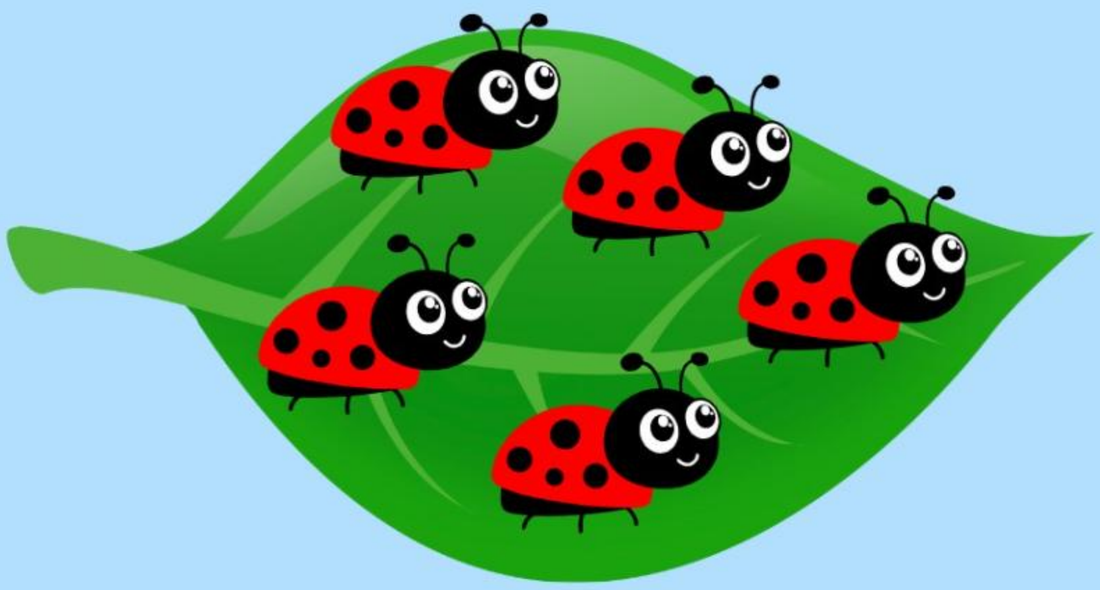

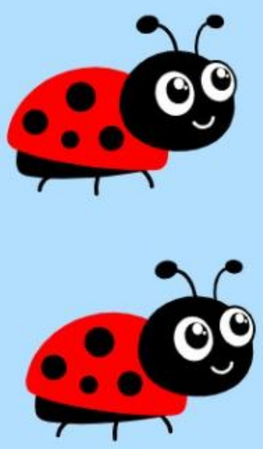

... − ... = ...

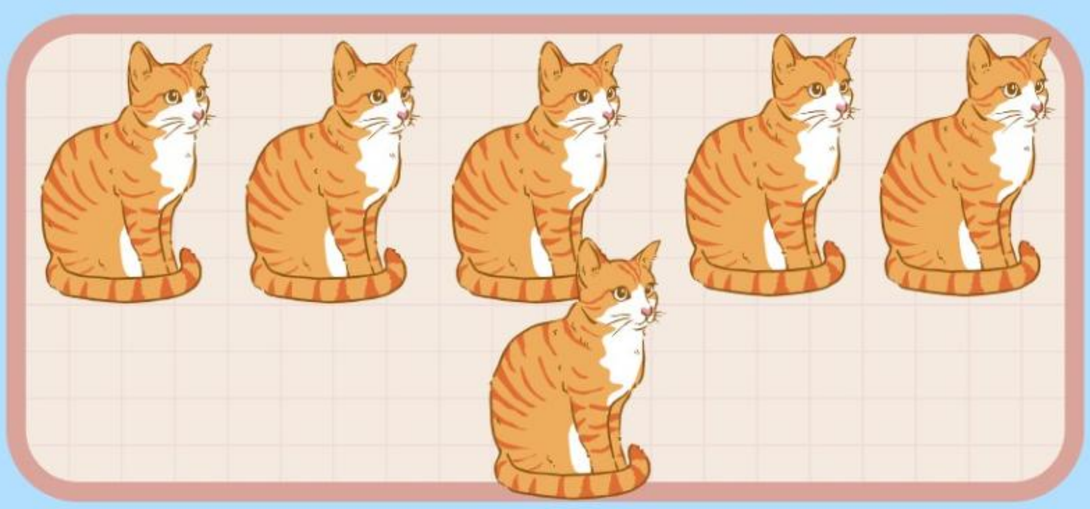

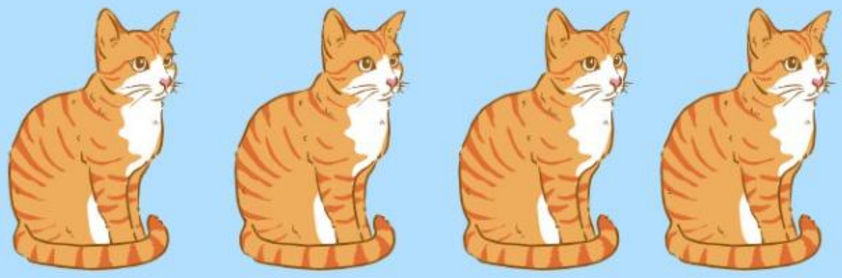

... − ... = ...

# Hitunglah Operasi Pengurangan Berikut !

5 - 3 =....

0 - 2 =....

3 - 2 =....

7 - 1 =....

10 - 2 =....

8 - 5 =....

4 - 2 =....

9 - 3 =....

5 - 5 =....

6 - 4 =....

10 - 3 =....

7 - 4 =....

6 - 1 =....

0 - 0 =....

9 - 1 =....

# Hitung Hasilnya dan warnai sesuai hasilnya !

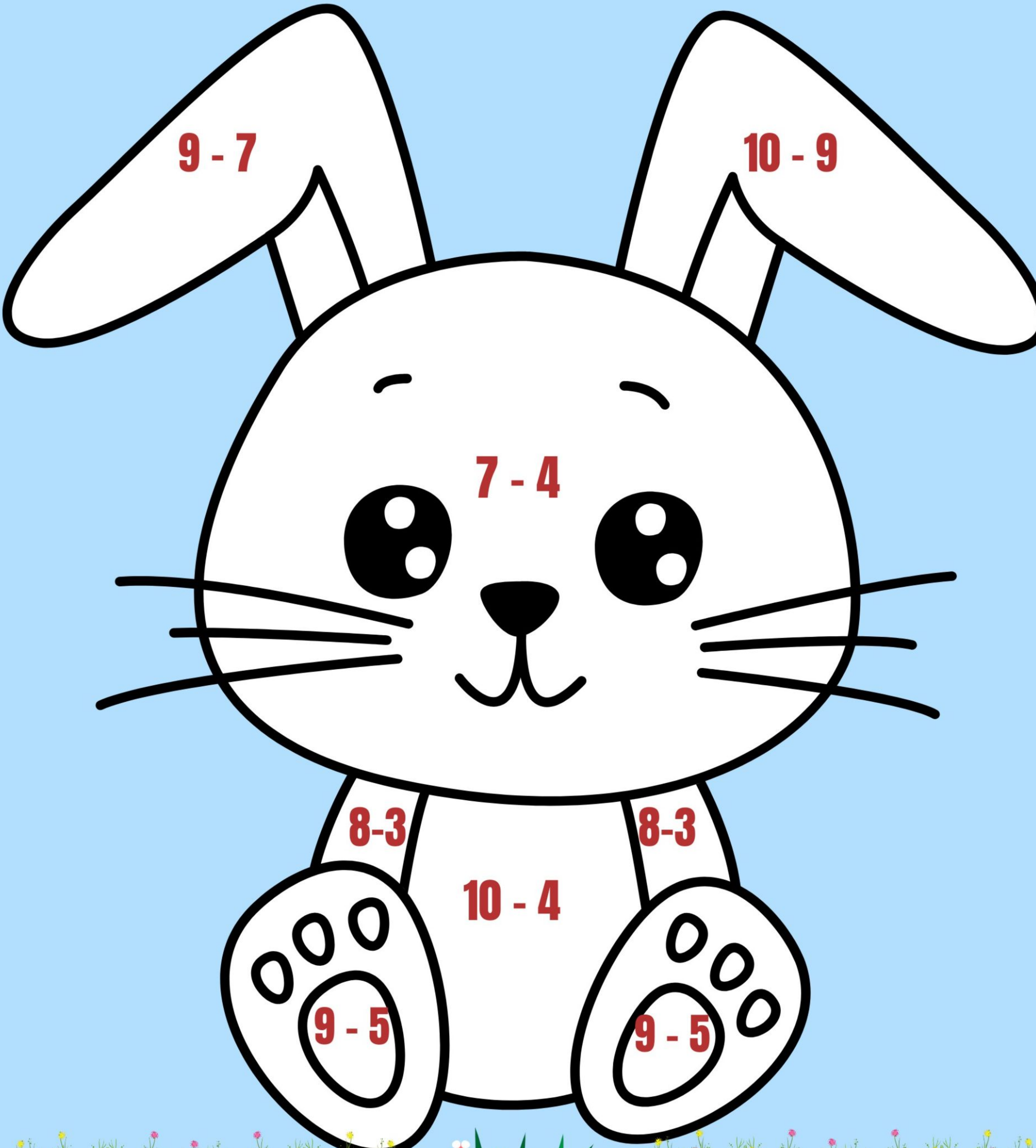

1

2

3

4

5

6

# Soal cerita Pengurangan

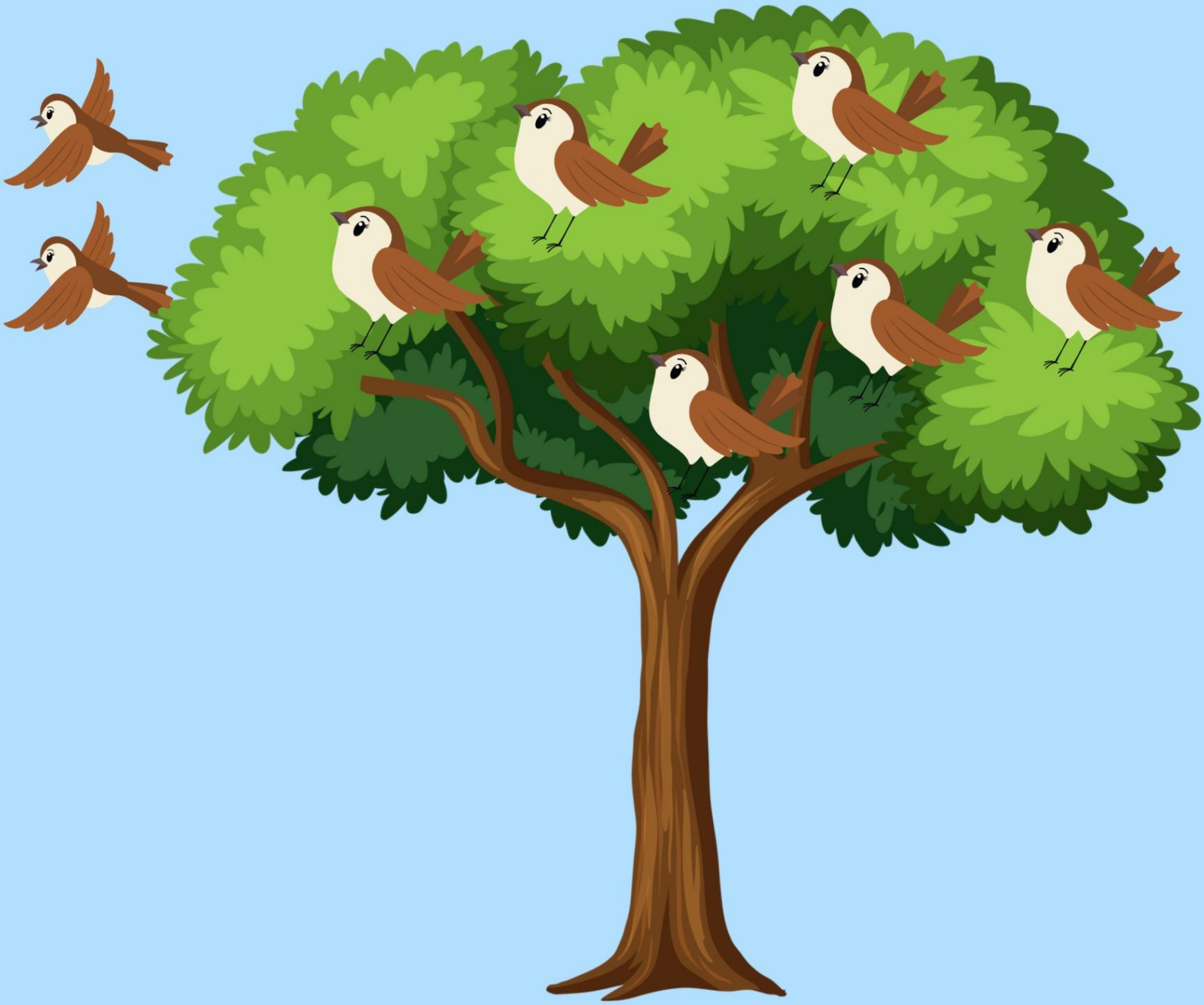

**Mula-mula ada 8 ekor burung dipohon.**
**2 ekor burung terbang.**
**Berapa sisa burung sekarang?**
**Penyelesaian:**

8 — 2 = 6

**Burung yang tersisa ada 6**

# Ayo Berlatih !

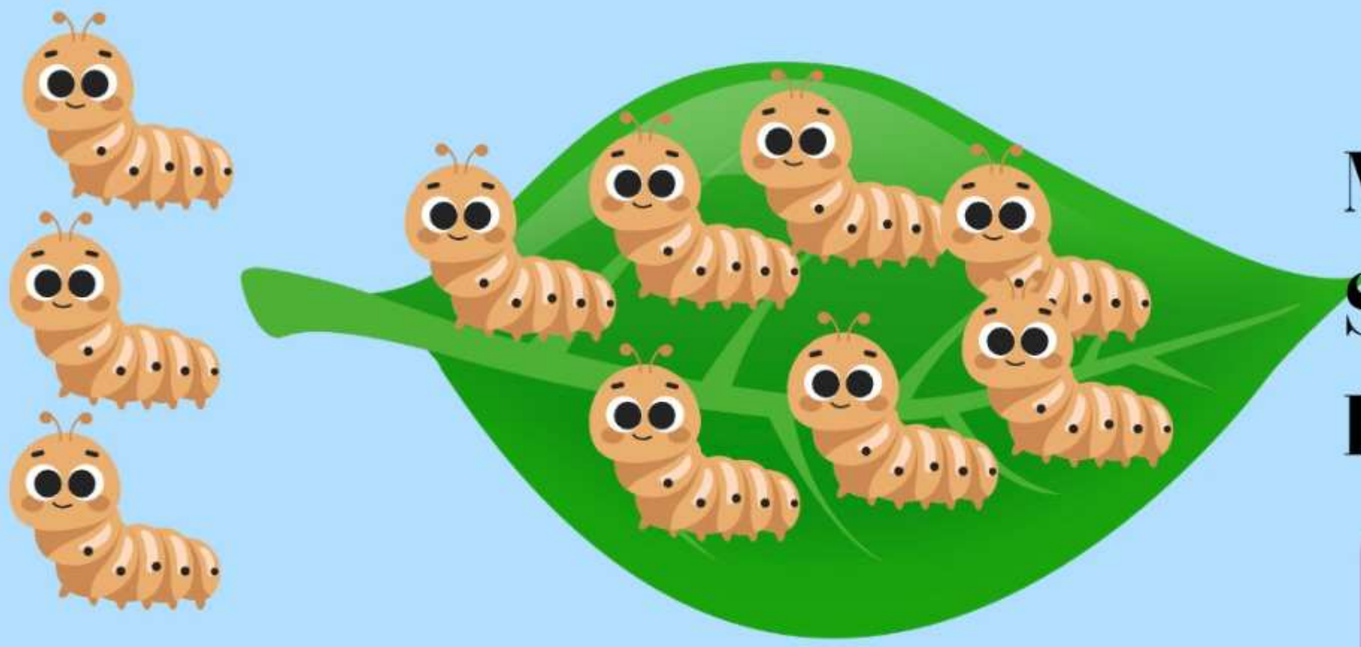

Mula-mula ada 10 ulat.
Sebanyak 3 ulat pergi.
Berapa sisa Ulat sekarang?

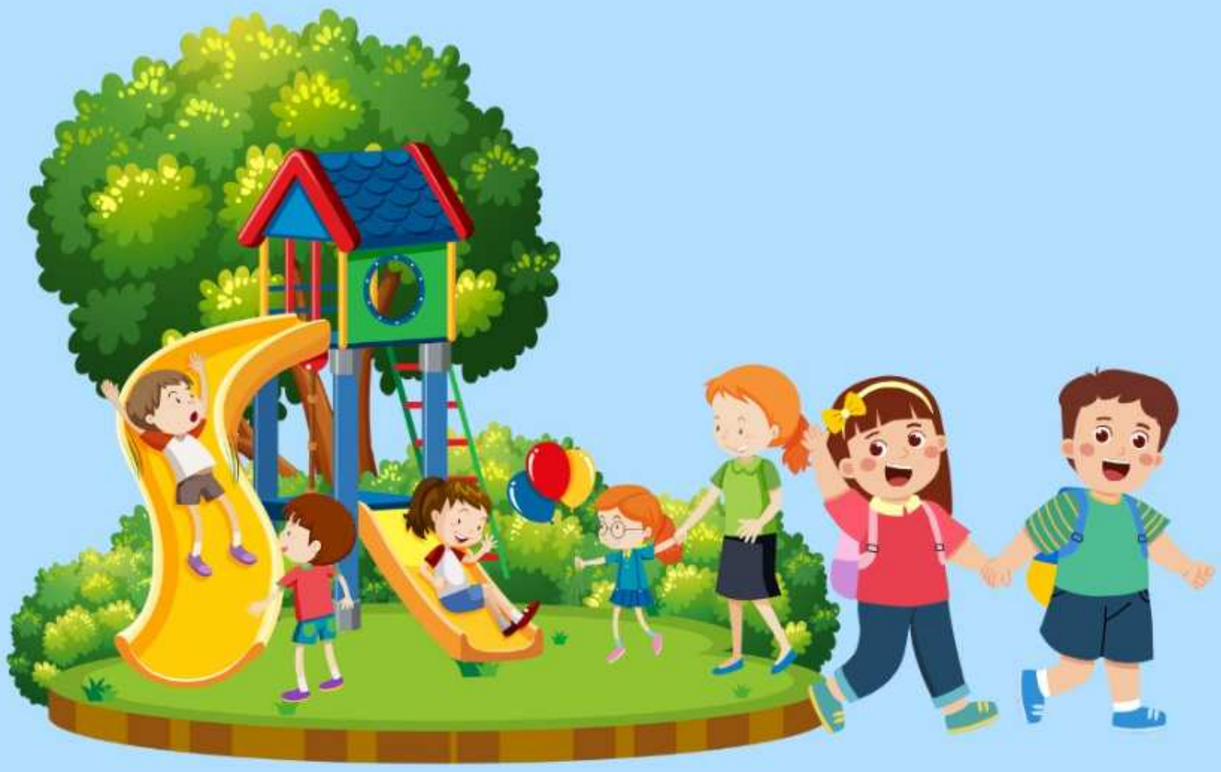

Mula-mula ada 7 anak bermain ditaman.Sebanyak2 anak pergi
Berapa sisa anak sekarang?

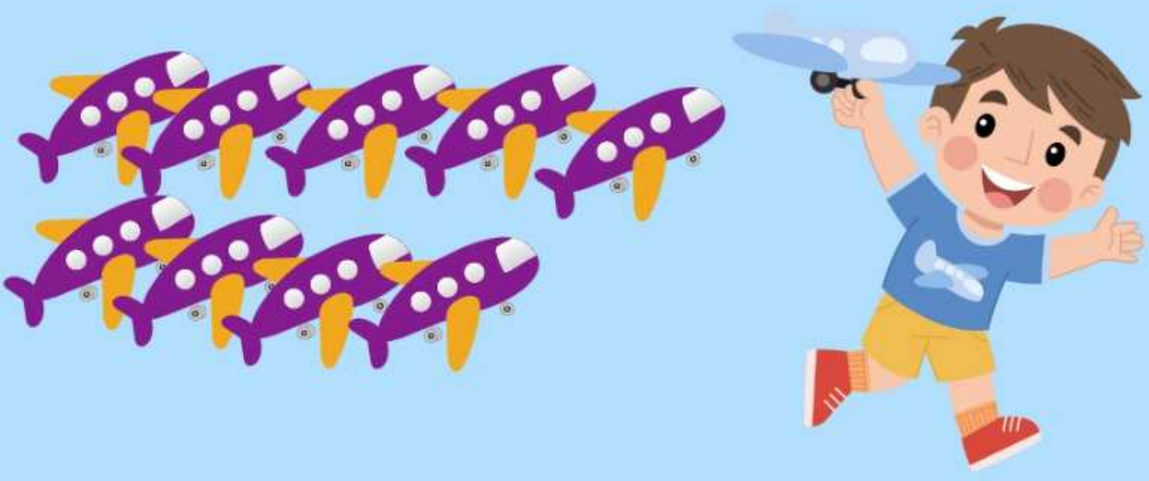

Mula-mula ada 9 mainan pesawat
Sebanyak 1pesawat dibawa Dino.
Berapa sisa pesawat sekarang?

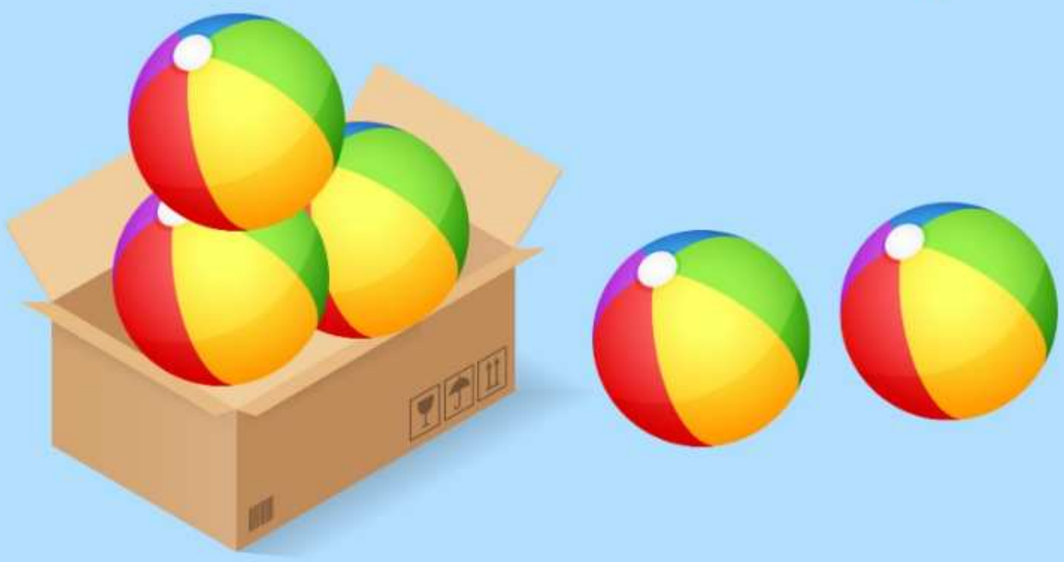

Mula-mula ada 5 bola dalam kardus
Sebanyak 2 bola di ambil
Berapa sisa bola sekarang?

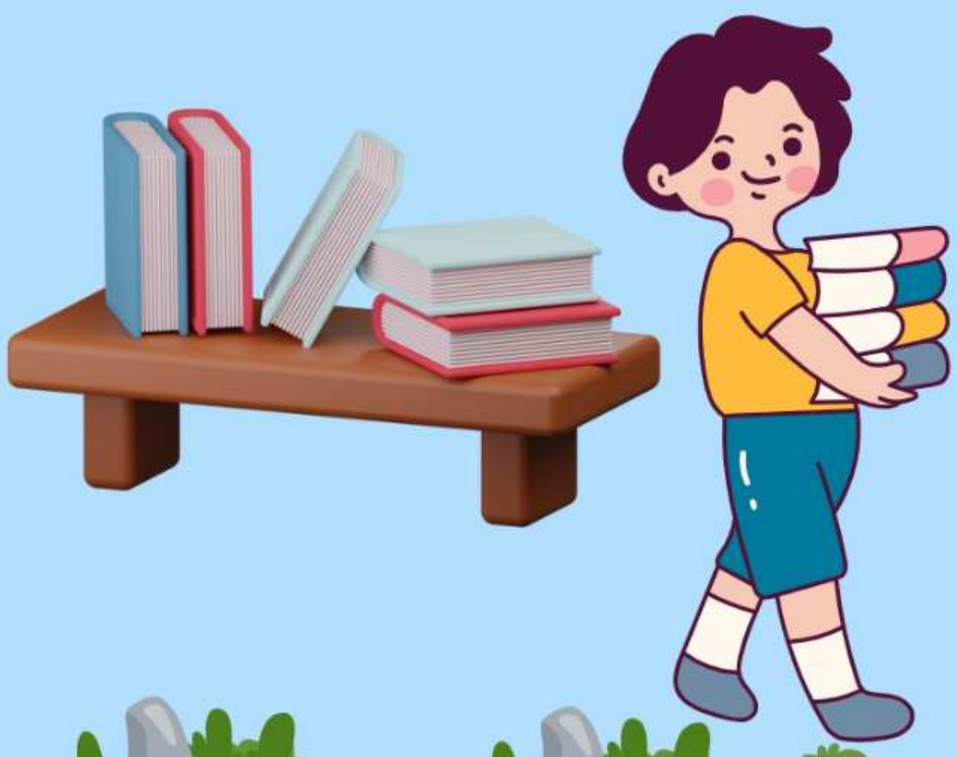

Mula-mula ada 5 buku diatas meja
Sebanyak 4 buku dibawa Roni.
Berapa sisa buku sekarang?

# Hubungan penjumlahan dan pengurangan

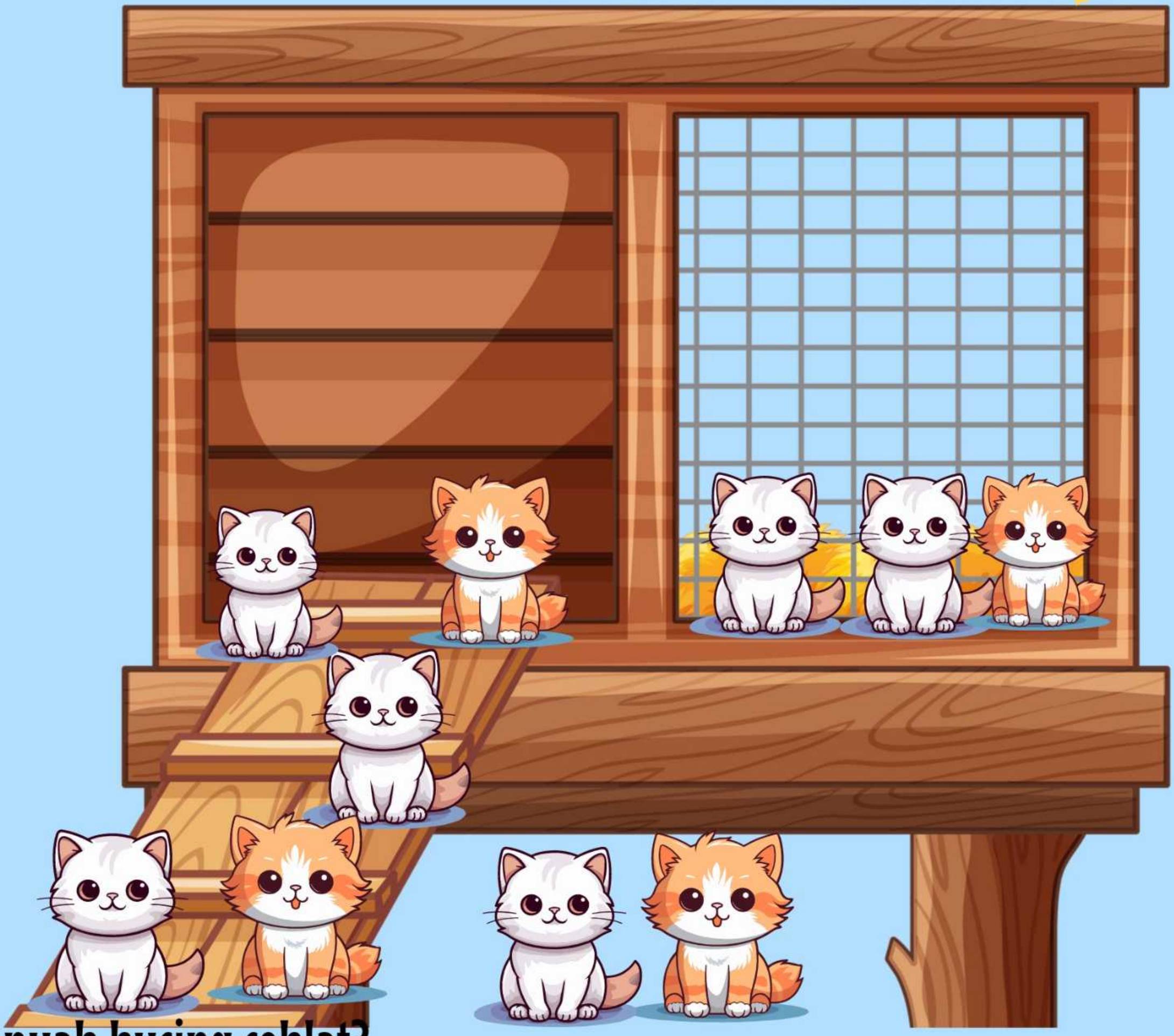

Berapa banyak kucing coklat?

4

Berapa banyak kucing putih?

6

Berapa banyak kucing coklat ditambah putih?

4 + 6 = ☐

Berapa banyak kucing putih dikurangi coklat ?

6 − 4 = ☐

Berapa banyak semua kucing?

4 + 6 = ☐

# Ayo kerjakan soal dibawah ini !

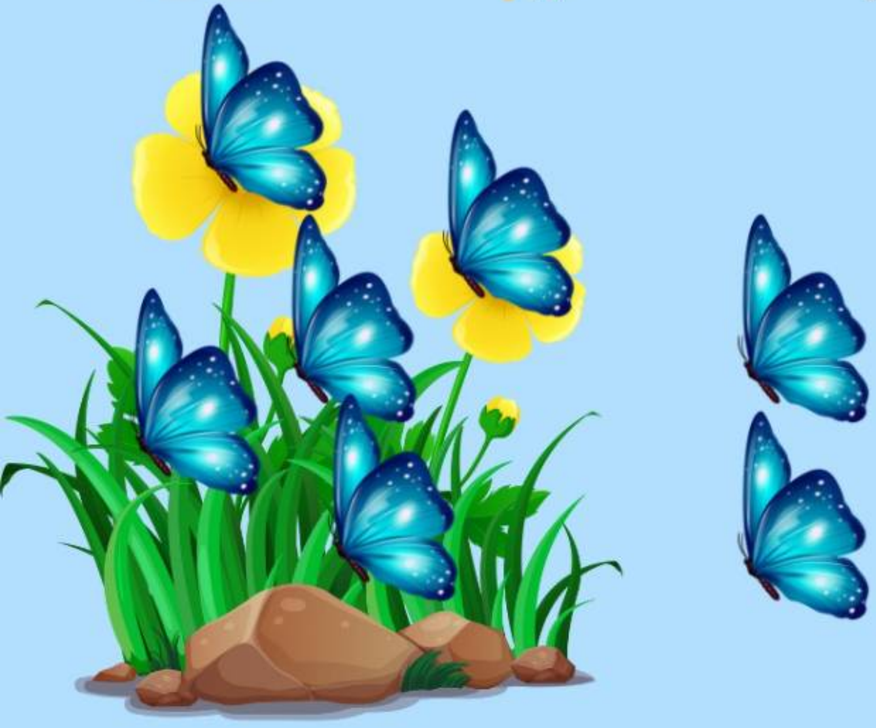

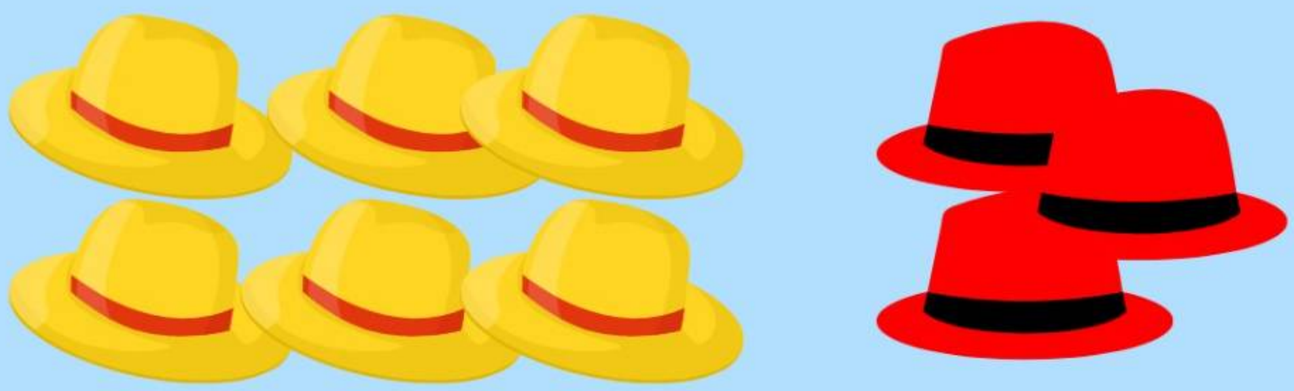

“
5+2=...  5-2=...
2+5=...  7-5=...
”

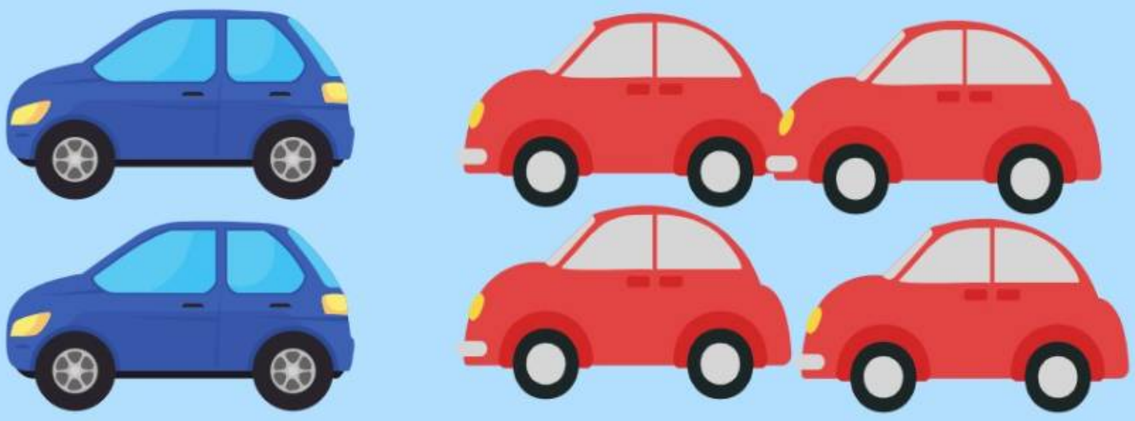

“
6+3=...  6-3=...
3+6=...  9+6=...
”

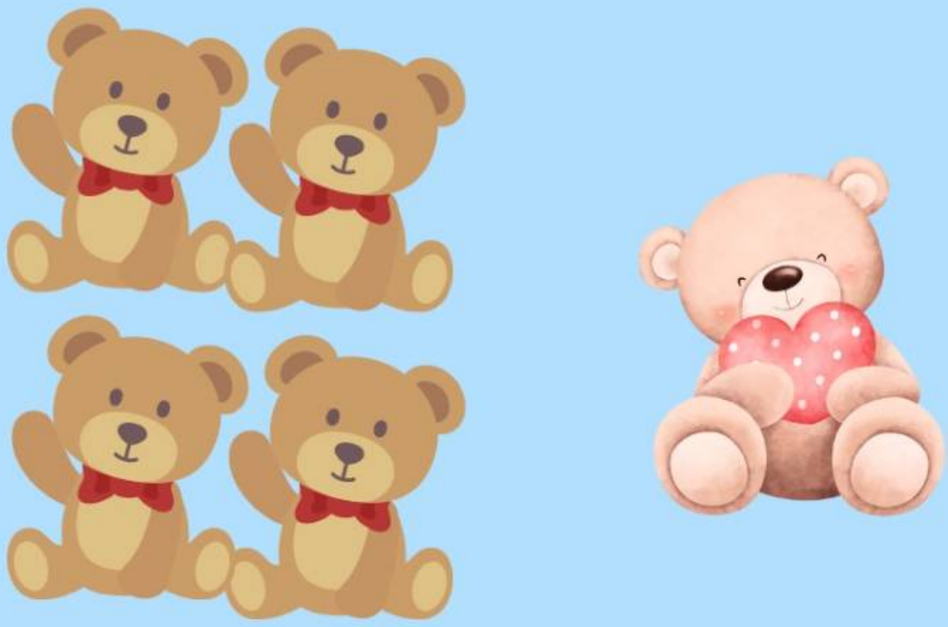

“
4+2=...  4-2=...
2+4=...  6-2=...
”

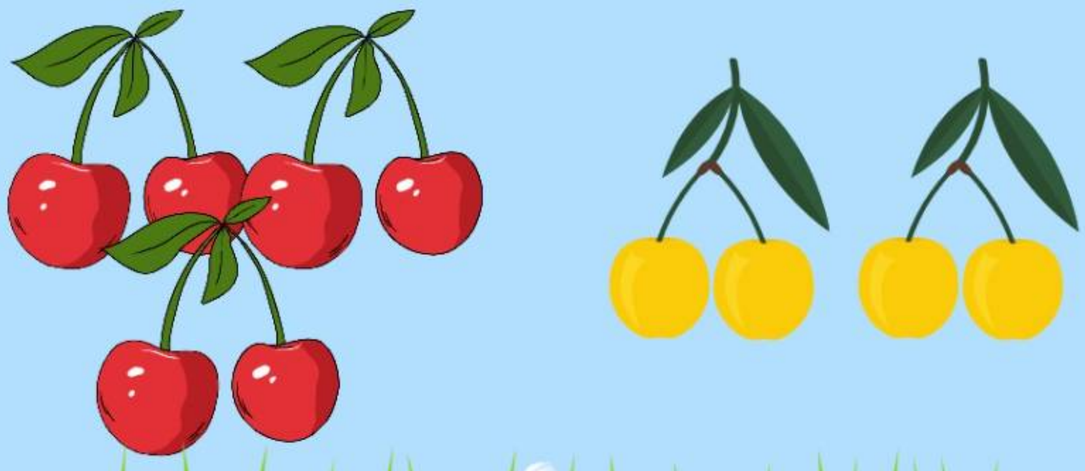

“
4+1=...  5-2=...
1+4=...  4-1=...
”

“
6+4=...  6-4=...
4+6=...  10-6=...
”

# Penjumlahan sampai 20

## Isilah dengan bilangan yang benar!

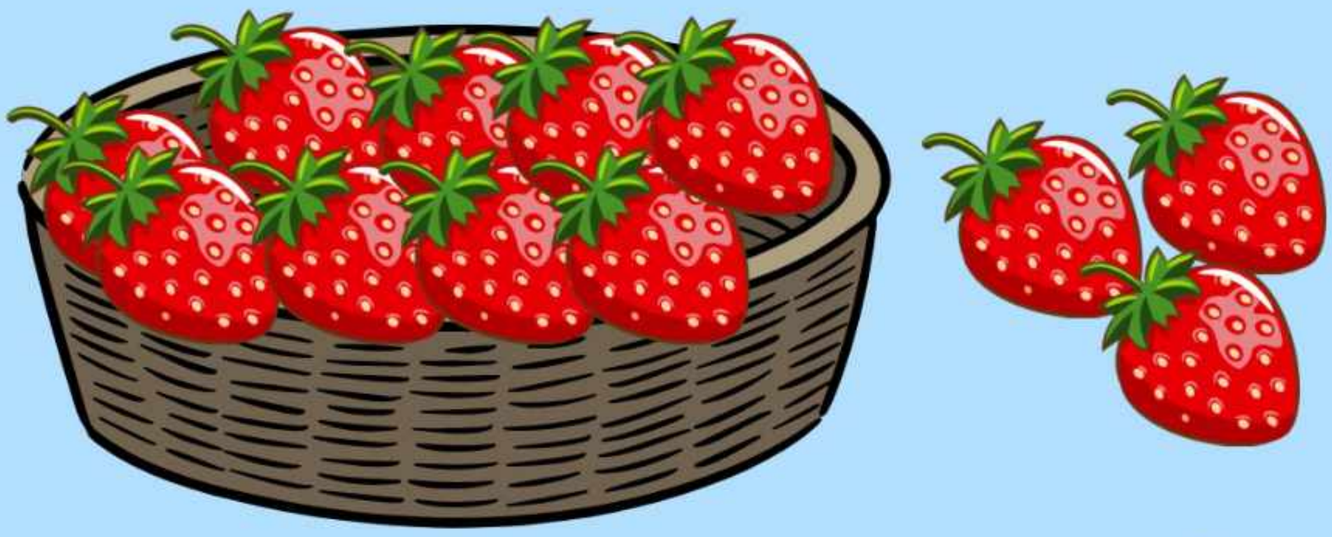

9 ditambah 3 menjadi.....

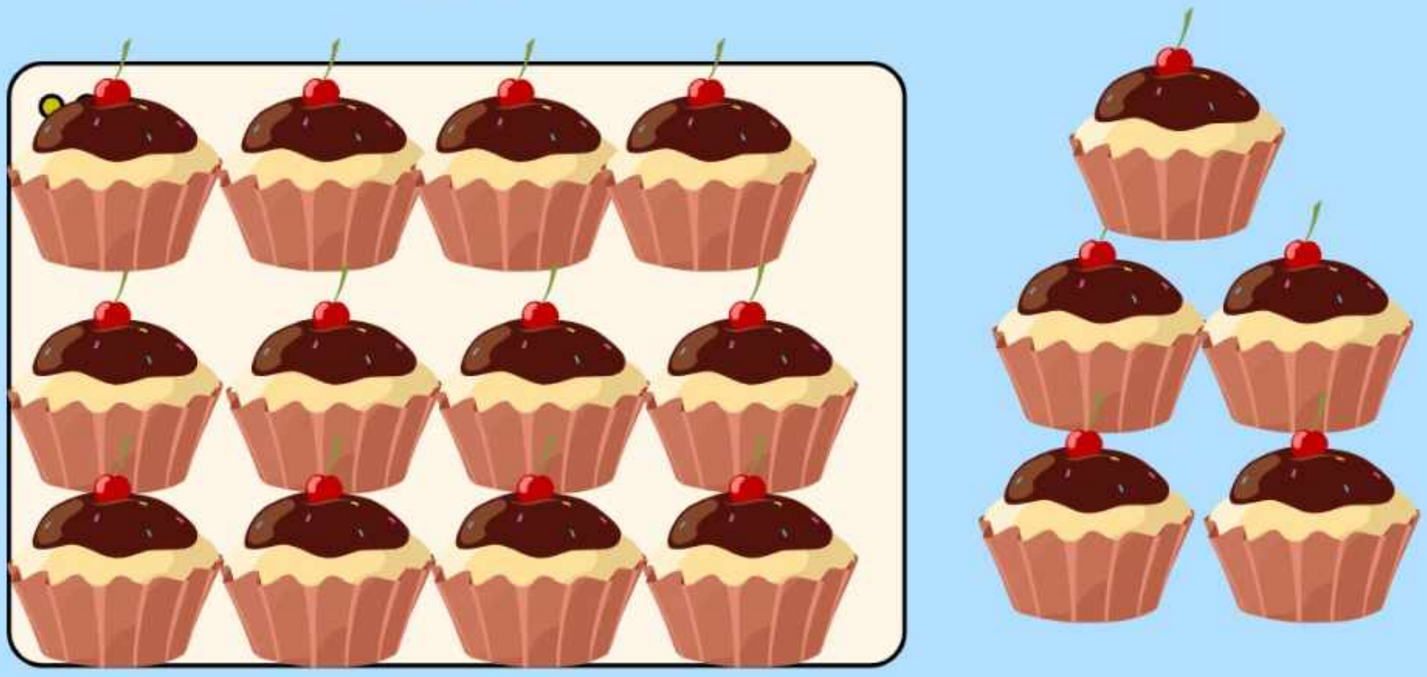

12 ditambah 5 menjadi.....

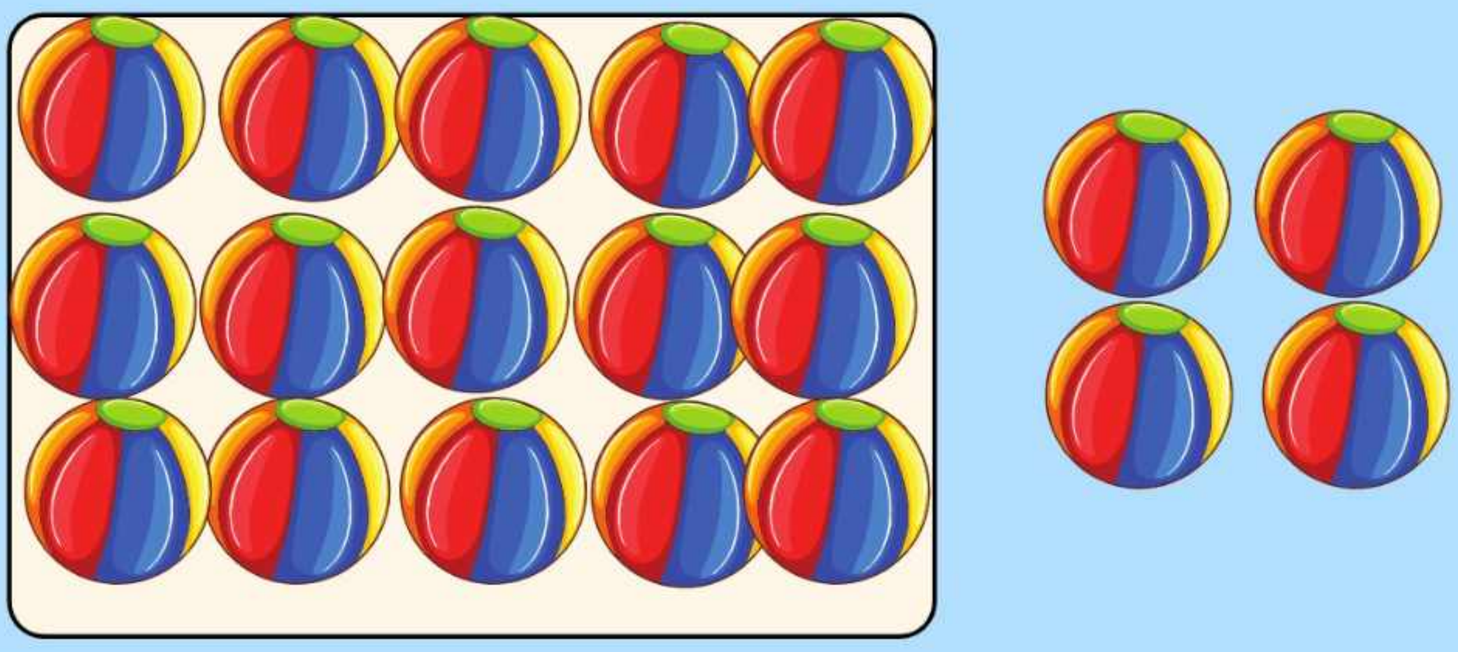

15 ditambah 4 menjadi.....

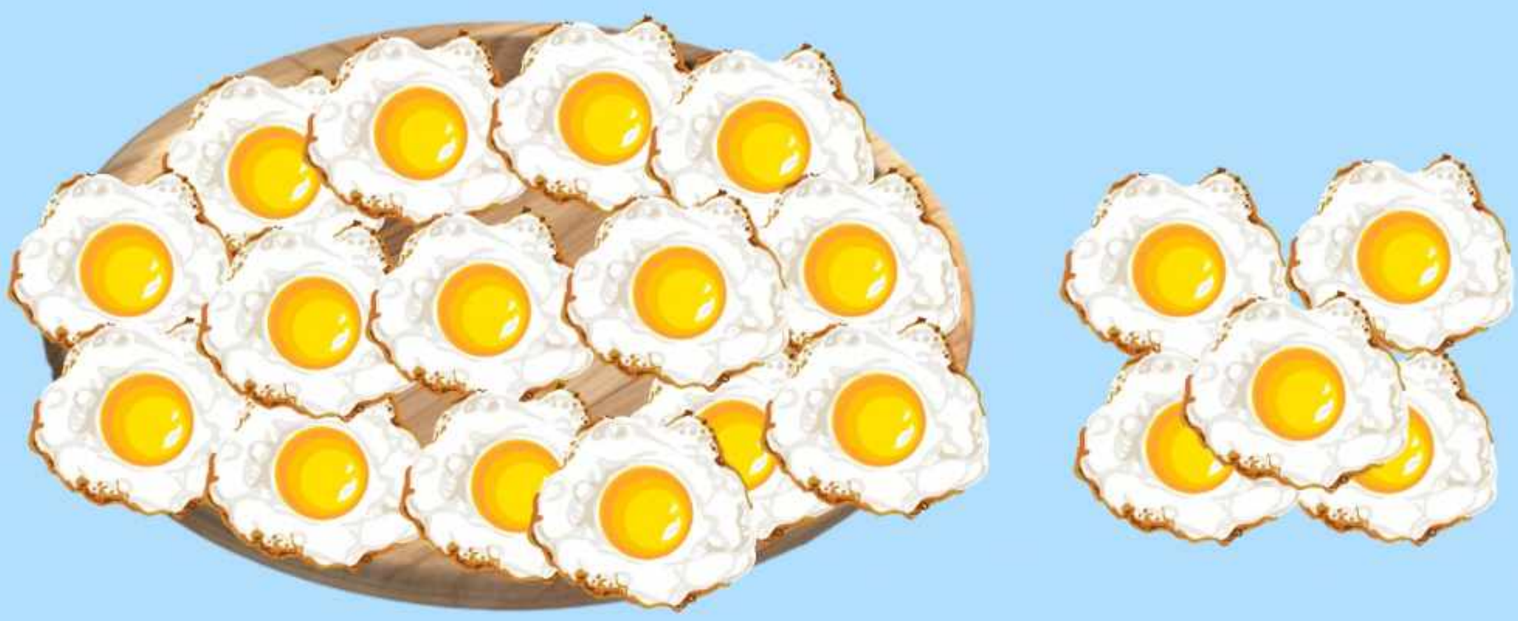

15 ditambah 5 menjadi.....

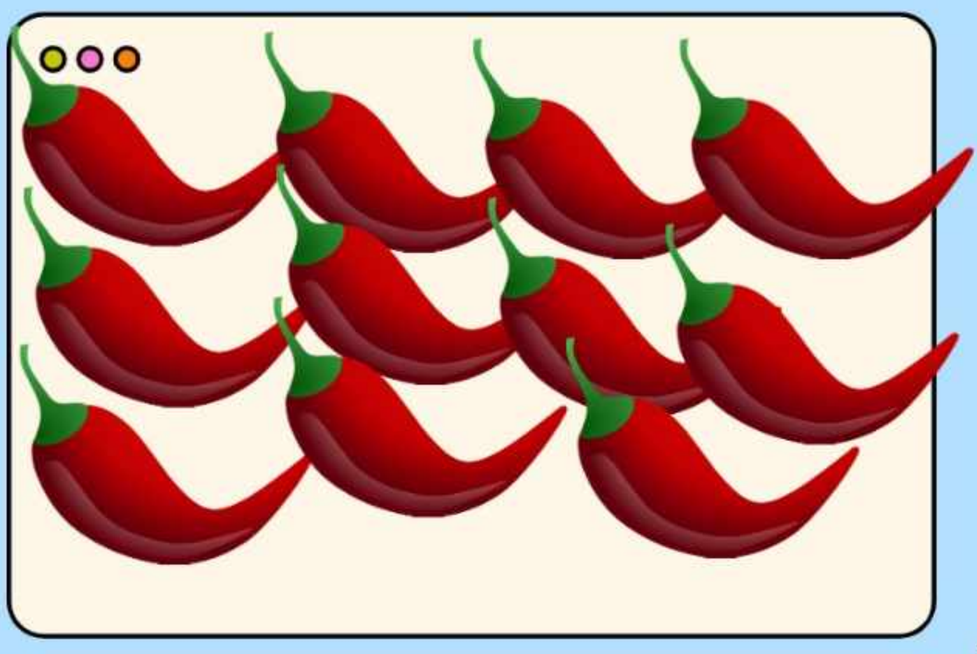

11 ditambah 2 menjadi.....

# Pengurangan sampai 20

## Isilah dengan bilangan yang benar!

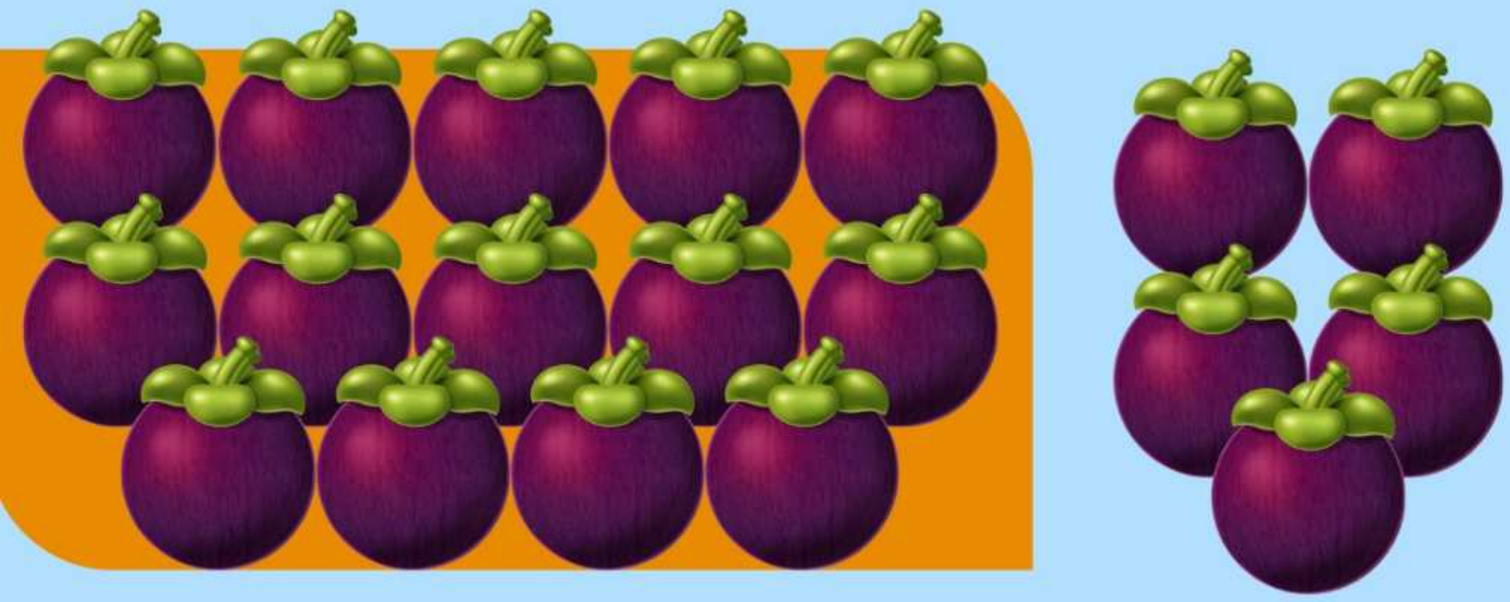

14 dikurangi 5 menjadi...

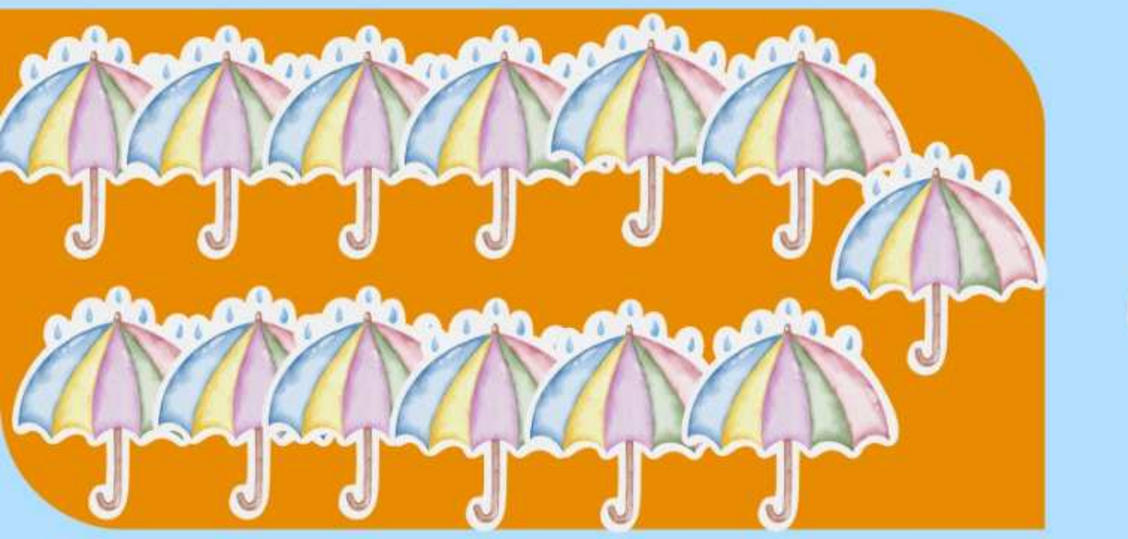

13 dikurangi 2 menjadi...

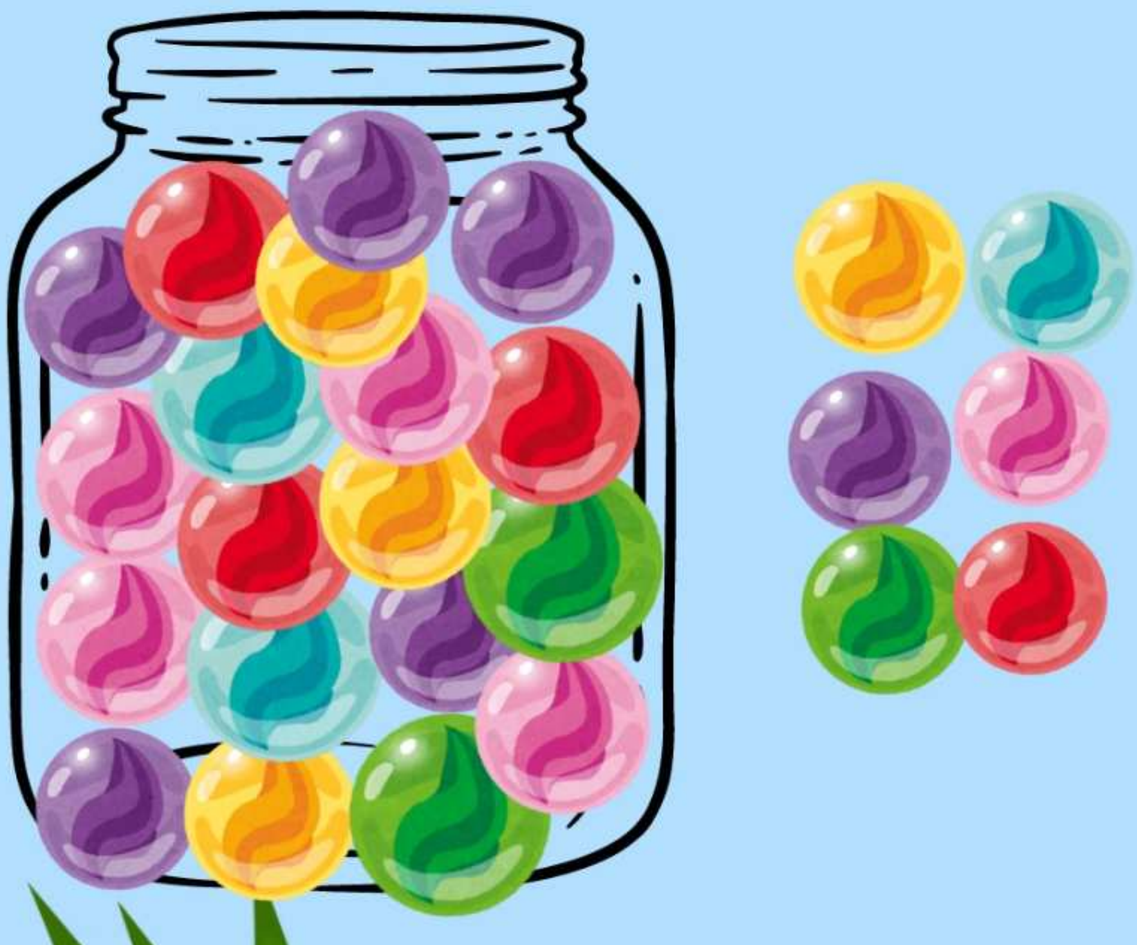

20 dikurangi 6 menjadi...

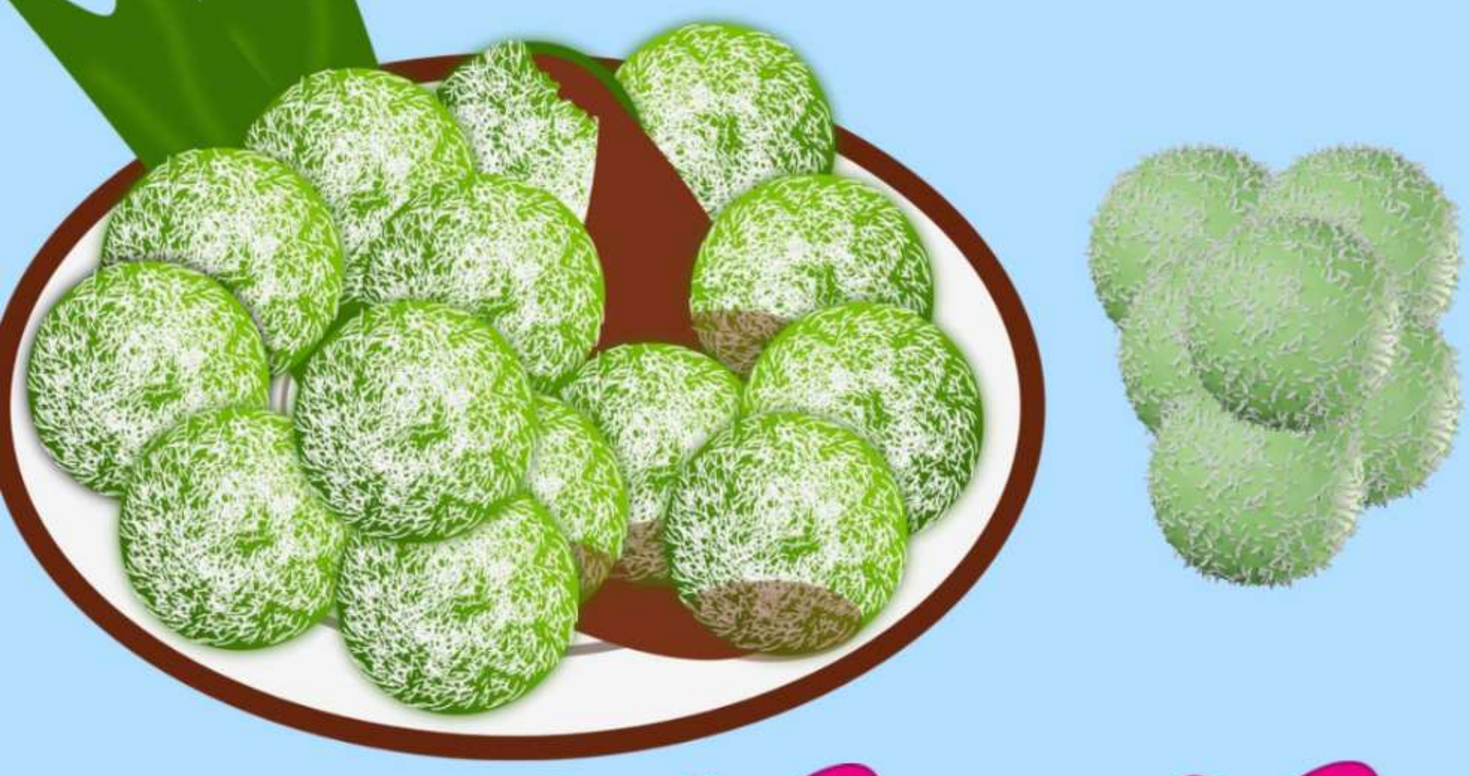

14 dikurangi 6 menjadi...

# Ayo kerjakan soal dibawah ini !

12+8=

13+5=

19-6+5=

20-11=

19+1-5=

13+2=

16-6=

17-8+3=

15+4=

20-19=

9+11=

17-3+2=

14+7=

12+6=

3+16-5=

8+7=

9+10-5=

15+1-10=

16+2=

1+16=

20-20=

7+12==

13-10=

19-12=

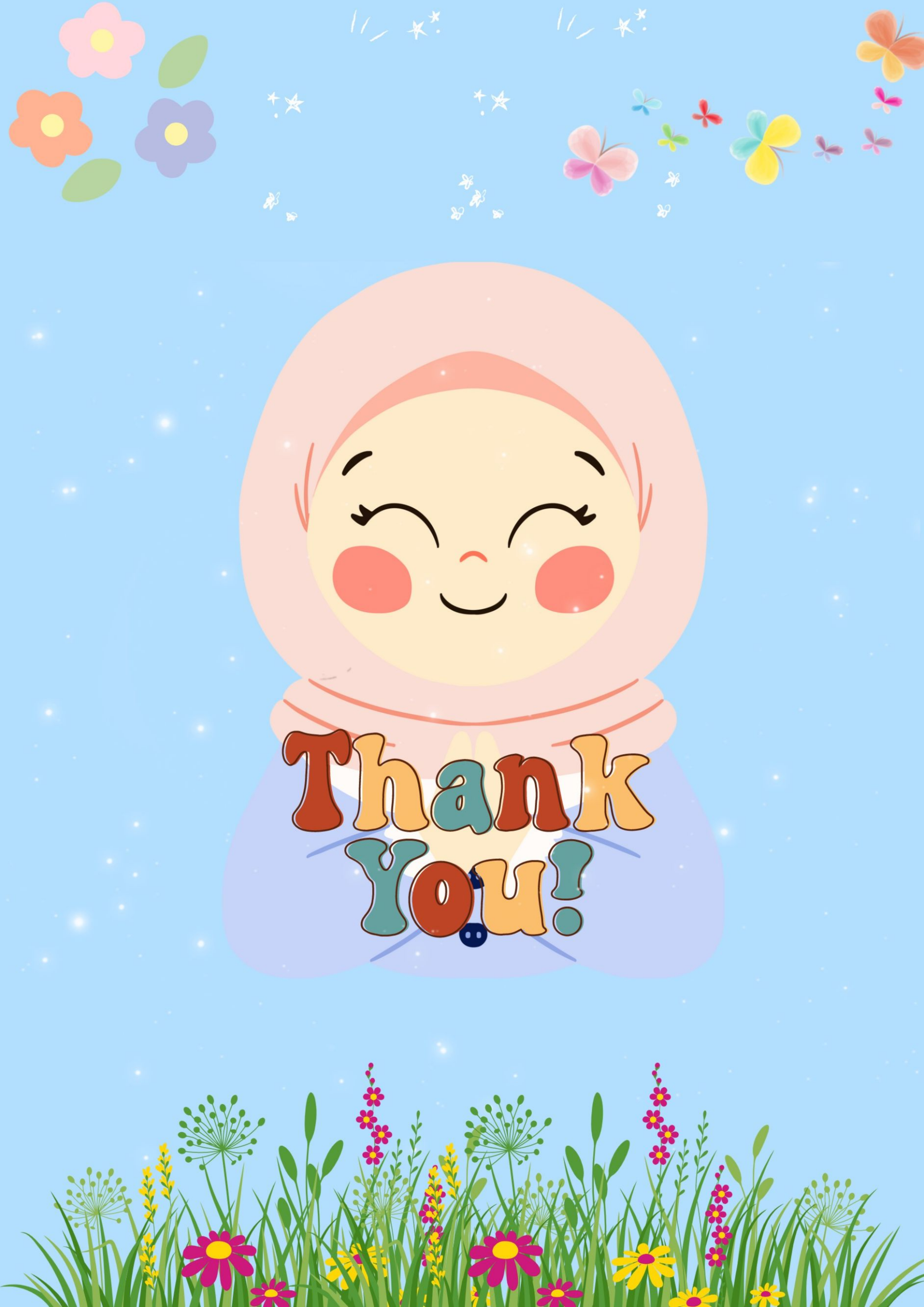
Thank
You!